ΕΙΔΗ ΓΩΝΙΩΝ

<u>Άσκηση:</u> Να γράψετε στη δεύτερη στήλη το **είδος της γωνίας** που βλέπετε στην πρώτη στήλη.

CC BY NC SA

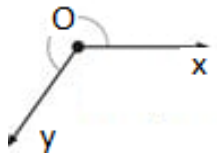	……
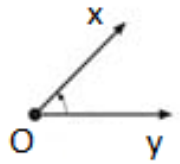	……
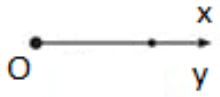	……
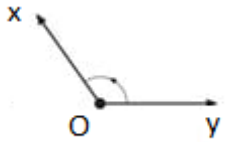	……
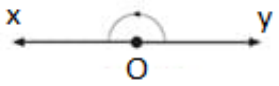	……
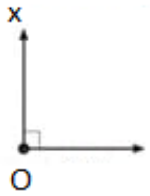	……
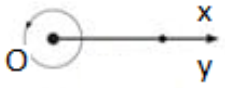	……