Όνομα……, Τάξη:Δ΄2 , Ημερομηνία:…./03/24

Σχεδιάζω κάθετες μεταξύ τους ευθείες

1.

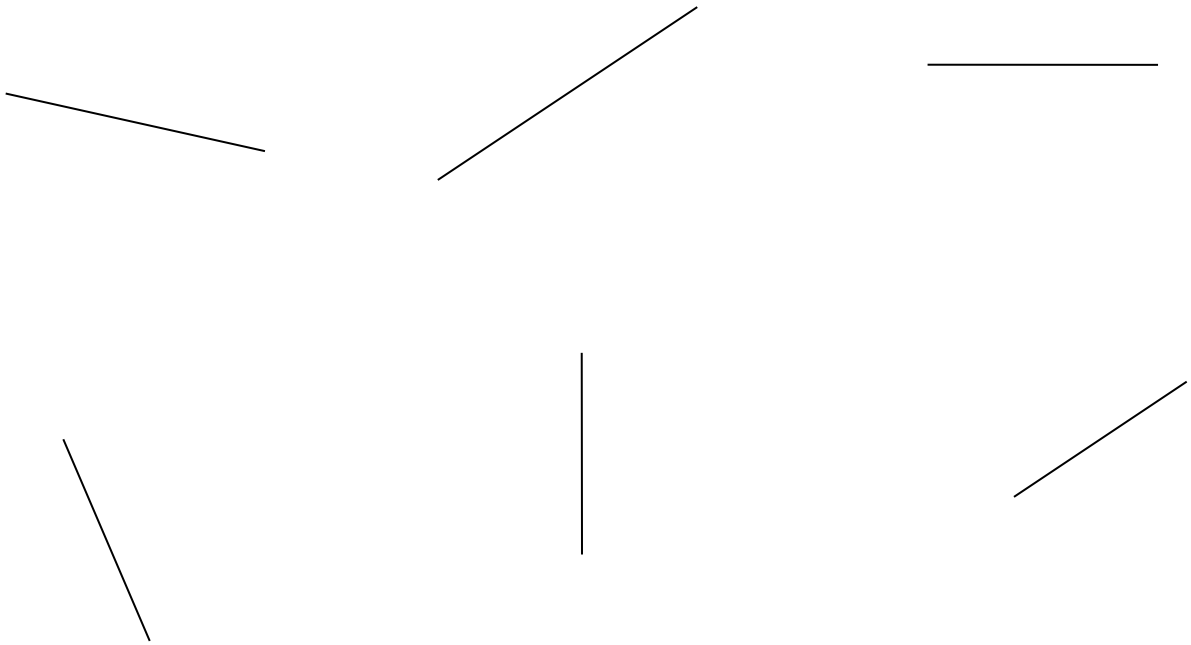

Με τη βοήθεια του ***γνώμονα*** σχεδίασε μια κάθετη σε κάθε μια από τις παρακάτω ευθείες.

2.

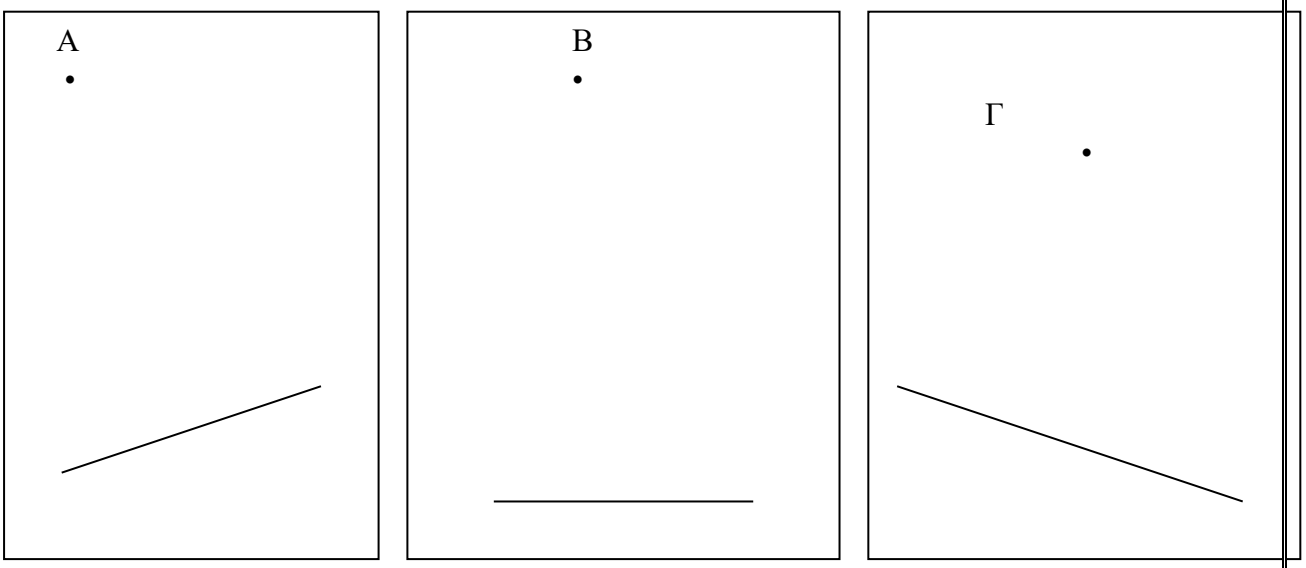

Χαράζω την απόσταση του κάθε σημείου από την ευθεία και μετρώ το μήκος της.

……εκατοστά …….εκ. ……..εκ.