ΟΝΟΜΑ: _____

ΜΑΘΗΜΑΤΙΚΑ 4η ΕΝΟΤΗΤΑ

Κεφ.25: Οι αριθμοί μέχρι το 50 (3)

1. Γράφω τους αριθμούς από το 1 έως το 59.

2.

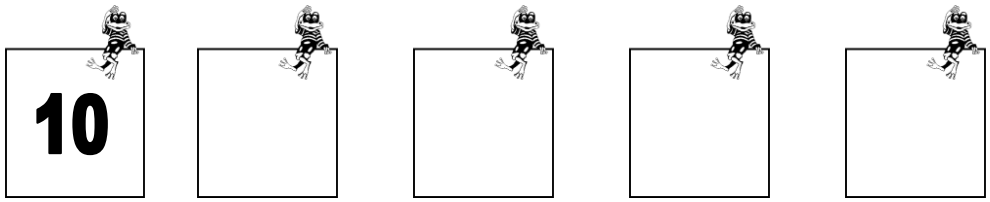

Μετρώ ανά 10 μέχρι το 50.

3.

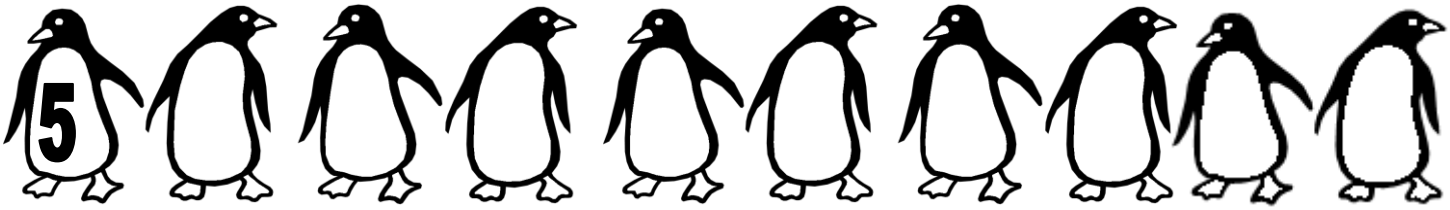

Μετρώ ανά 5 μέχρι το 50.

4.

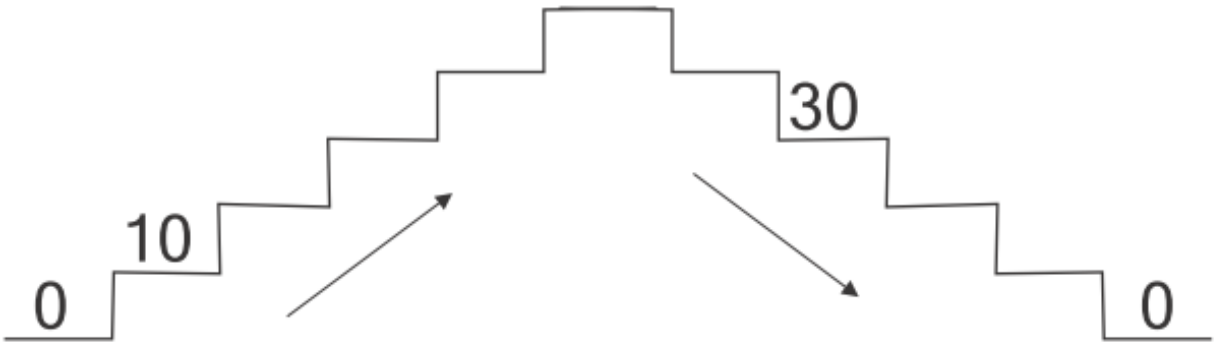

Ανεβαίνω 10 – 10 τα σκαλάκια και μετά κατεβαίνω.

5.

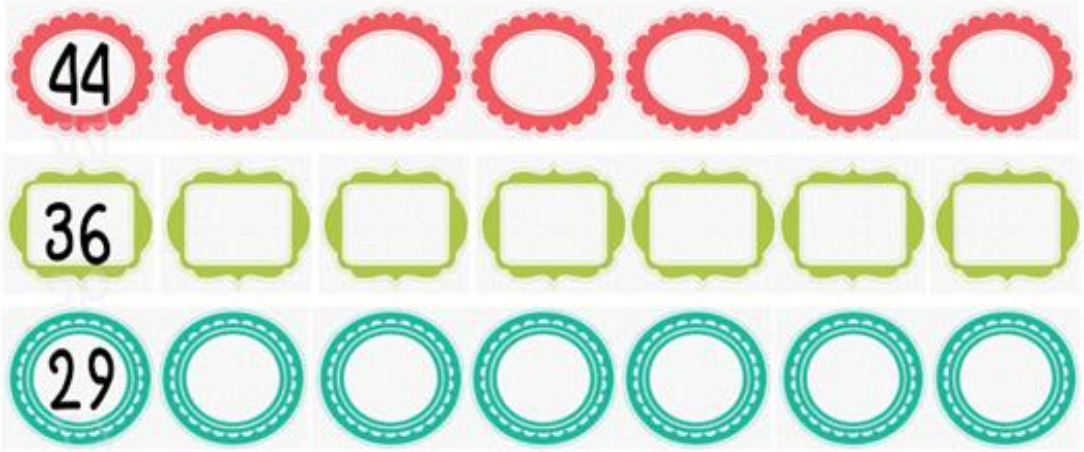

Συνεχίζω να μετρώ.

6.

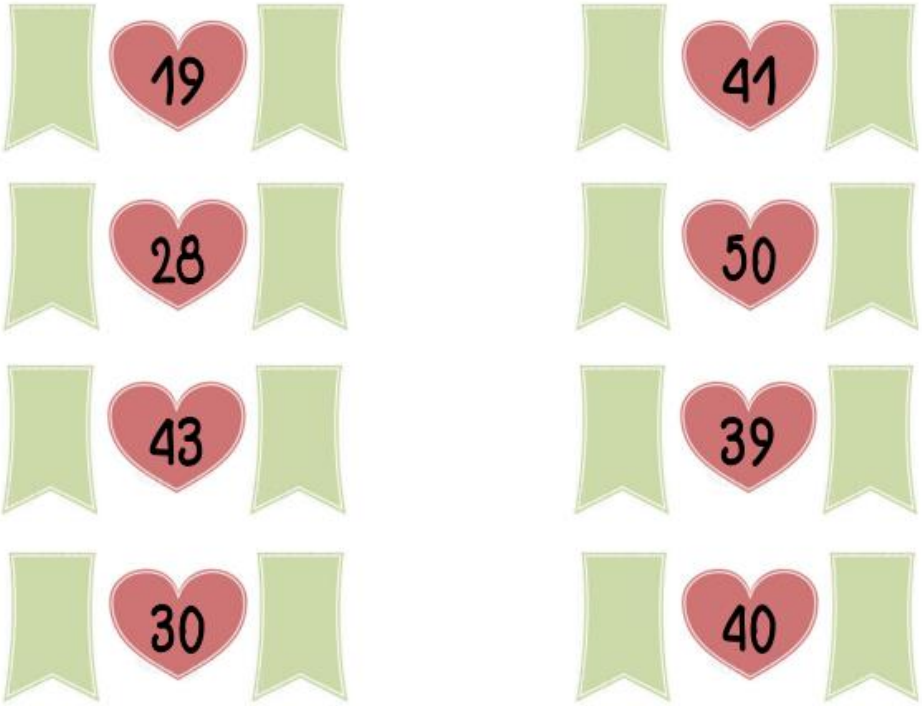

Γράφω τον προηγούμενο και το επόμενο αριθμό.

7.

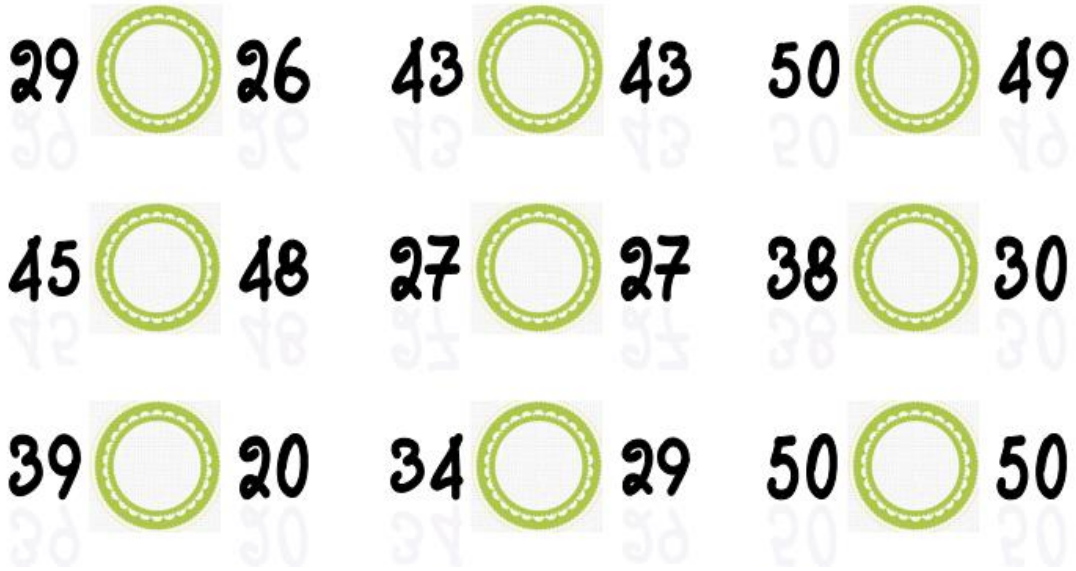

Βάζω το σωστό σημαδάκι (<, =, >).