# Αφαίρεση με αφαιρετέο μεγάλο αριθμό

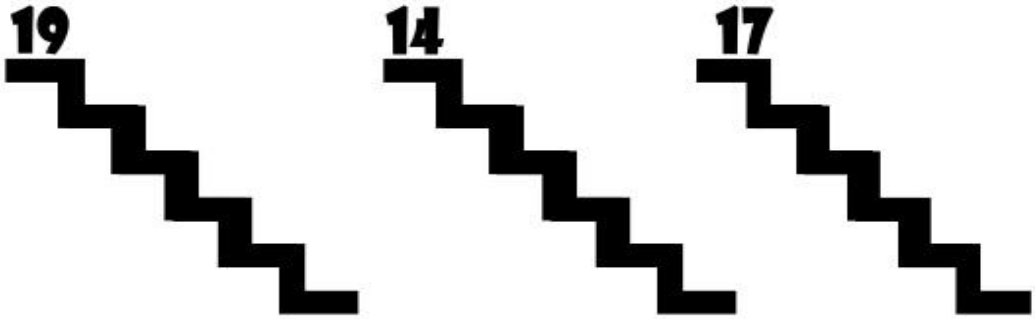

Κατεβαίνω τις σκάλες.

Παρουσίασε την αφαίρεση.

| | |
|---|---|
| 9-5=____ | 7-6=____ |
| 10-6=____ | 8-4=____ |
| 9-7=____ | 9-8=____ |
| 10-7=____ | 8-6=____ |