Όνομα:…… Ημερομηνία:……/……/……

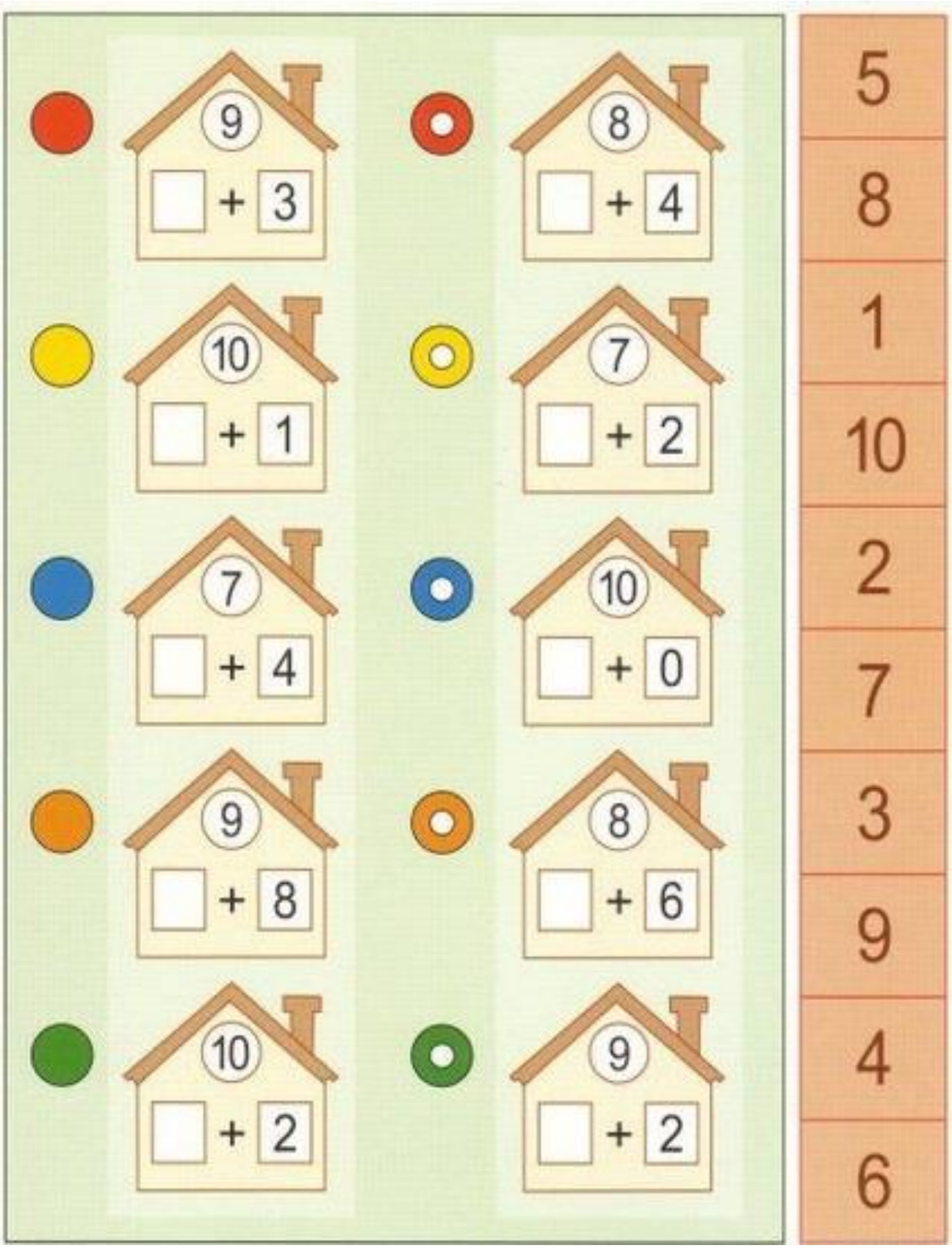

Ένωσε τα σπιτάκια με τους σωστούς αριθμούς έτσι ώστε να ισχύουν τα παρακάτω αθροίσματα.