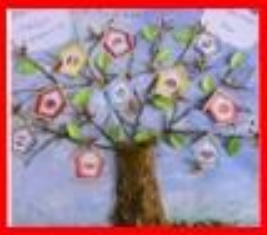
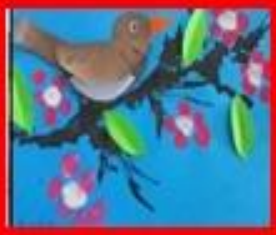
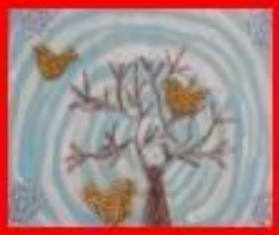
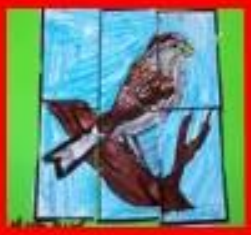
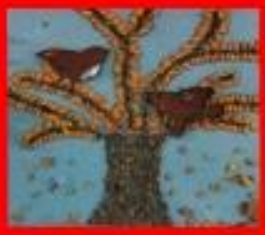
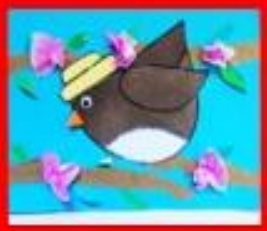
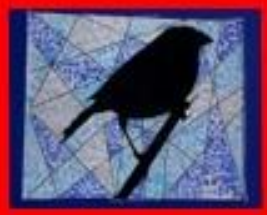
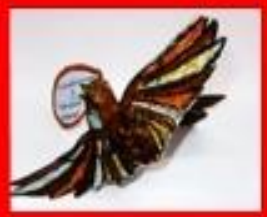
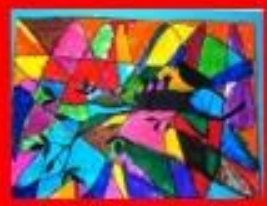
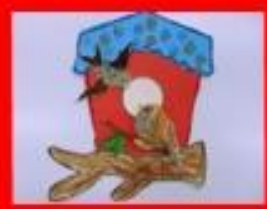
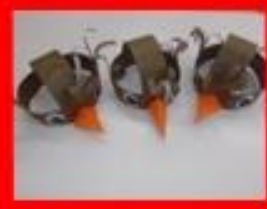
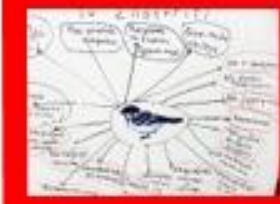
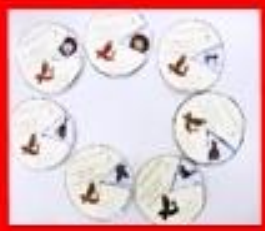
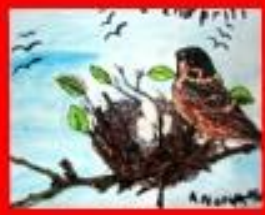
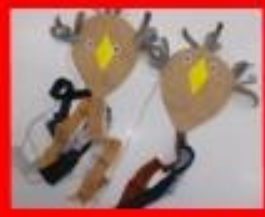
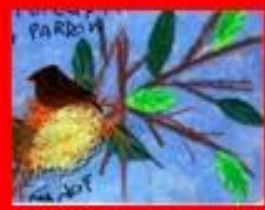
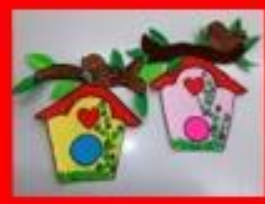
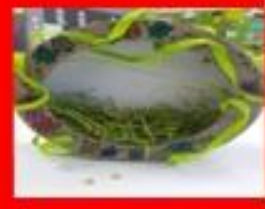
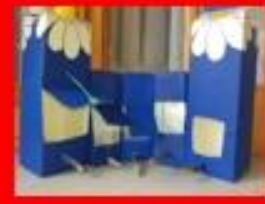

5ο & 7ο Νηπιαγωγεία Τυρνάβου

Πρόγραμμα Etwinning

eTwinning

"Dan vrabaca- Sparrows Day"

" Ημέρα Σπουργιτιών"

Φύλλα Εργασίας

Όνομα:

Σχ. Έτος: 2019-2020

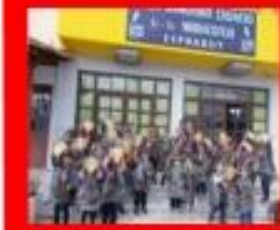
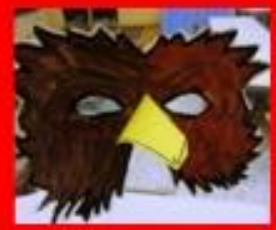
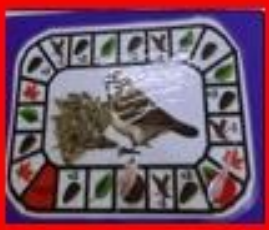
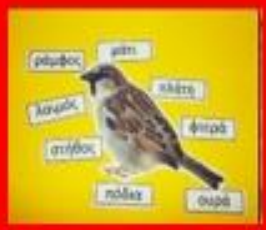
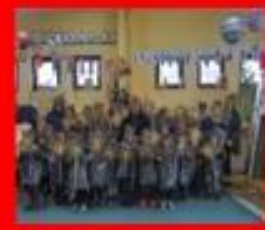

Όνομα:

- **Άκουσε το ποίημα « Το σπουργίτι» και ζωγράφισε ότι σου αρέσει.**

Το σπουργίτι

Σπουργιτάκι μου καλό,
έπιασε η παγωνιά,
πάψε τώρα το κρυφτούλι
μέσα στα γυμνά κλαδιά.

Στη φωλίτσα σου μαζέψου,
κοίτα! Βαρυχειμωνιά.
Κι αν πεινάσεις και παγώσεις
έλα, σου ‘χω μια γωνιά.

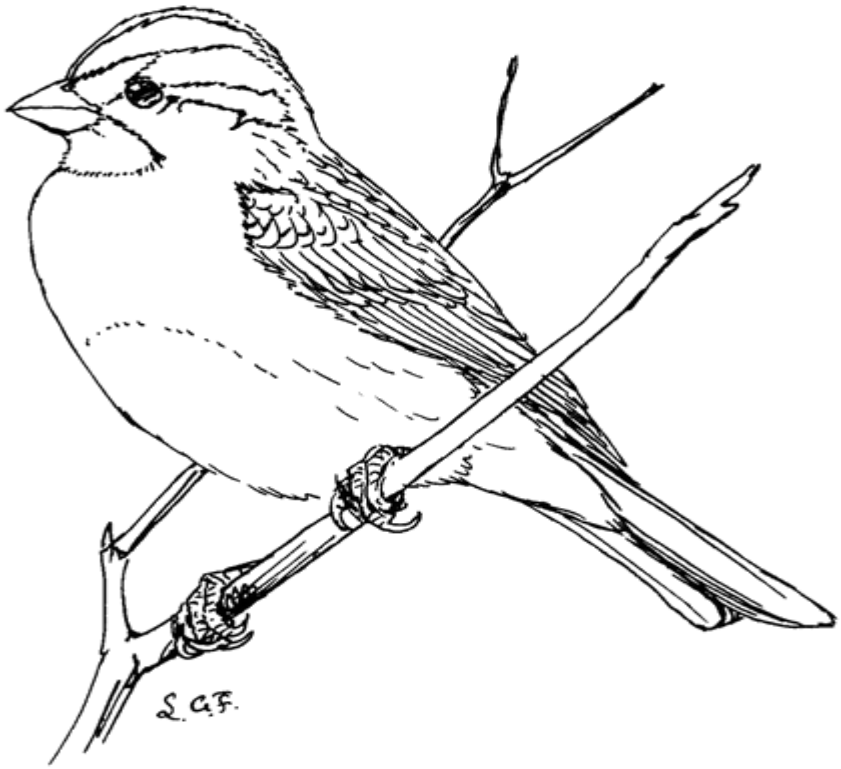

Όνομα:

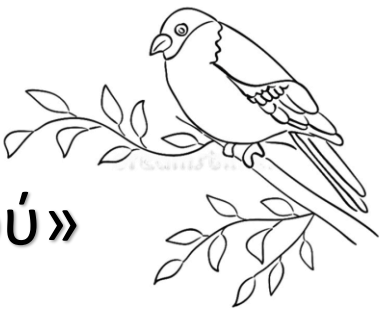

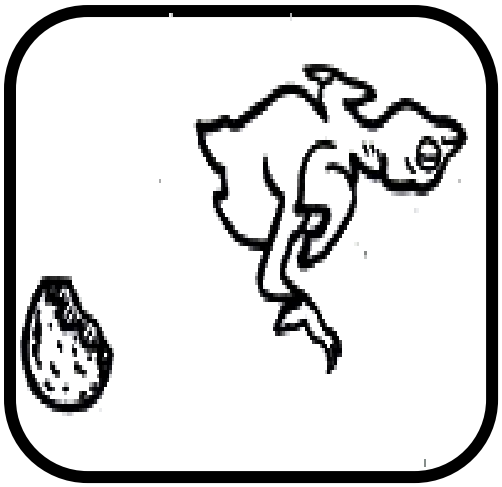

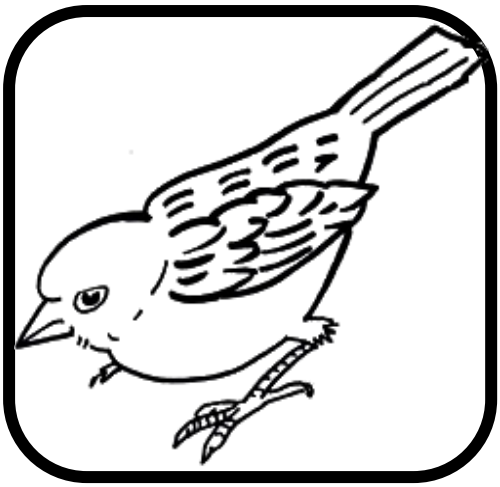

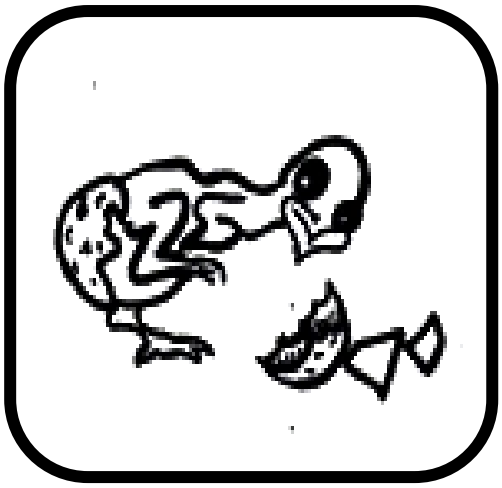

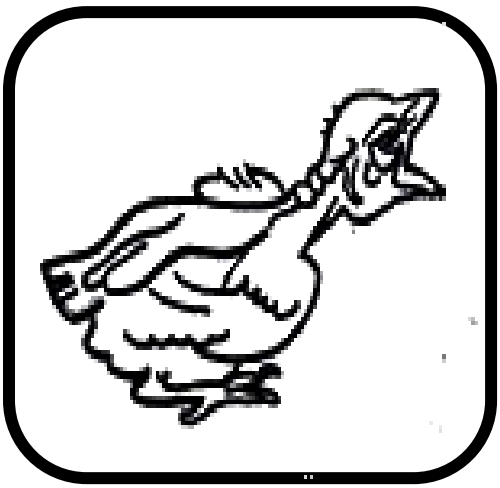

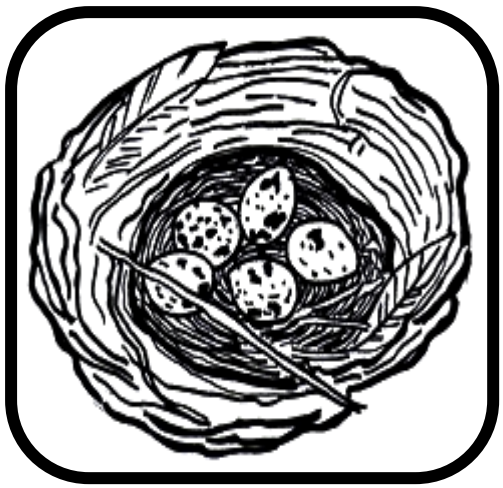

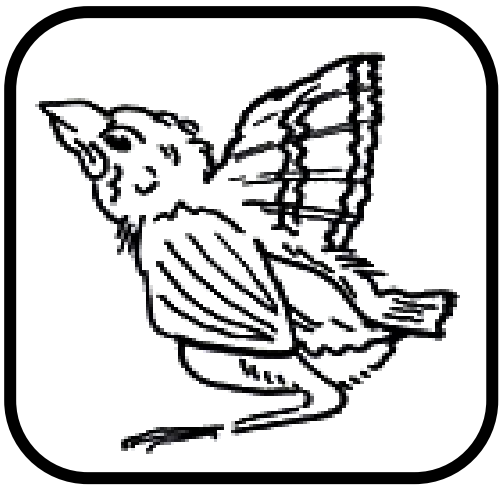

Βάλε στη σειρά τις εικόνες. Γράψε τον αριθμό από κάτω.

« Ο κύκλος ζωής του σπουργιτιού»

Όνομα:

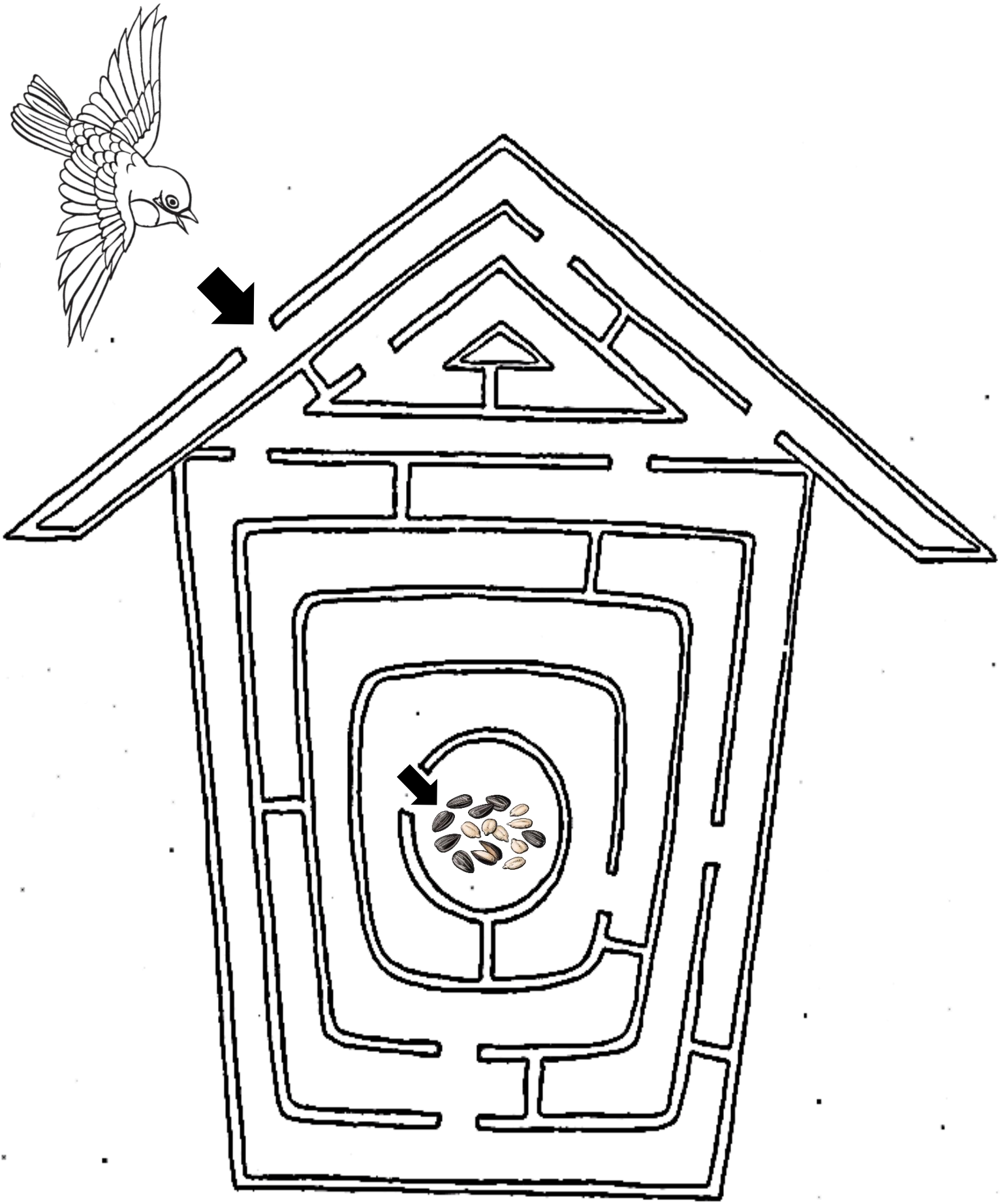

Δείξε το δρόμο στο σπουργιτάκι για να φτάσει στο σπίτι του για να φάει.

Όνομα:

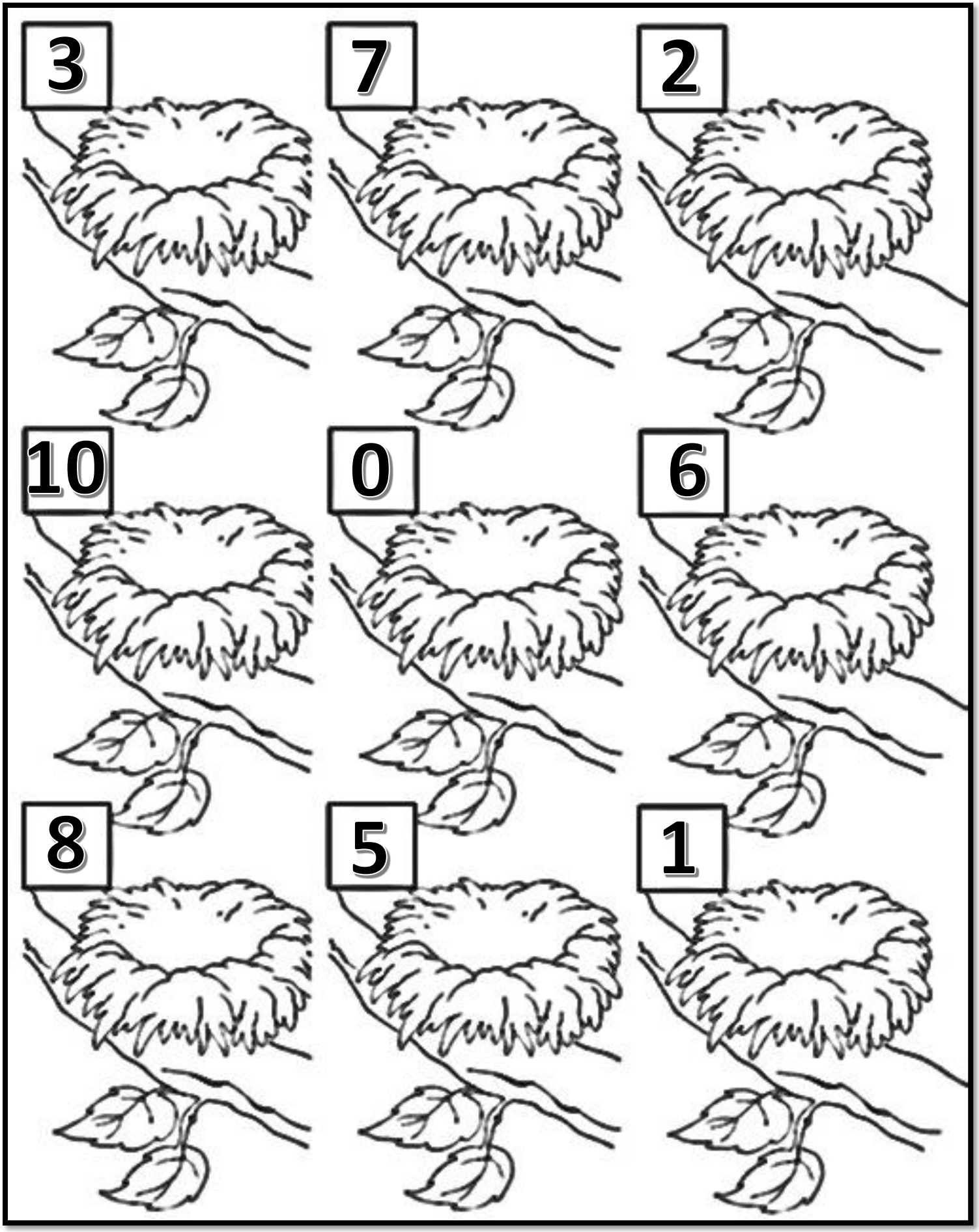

Ζωγράφισε τόσα αυγά στις φωλιές των σπουργιτιών όσα λέει ο αριθμός.

Όνομα:

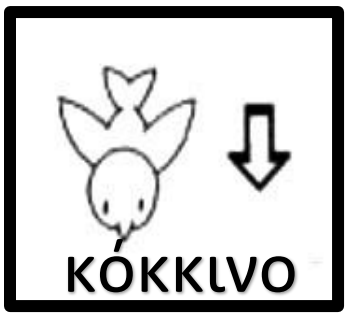

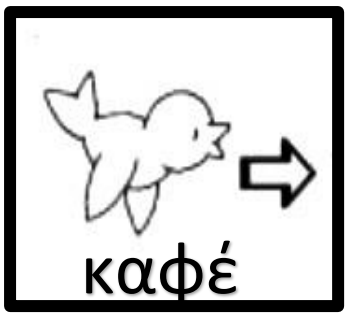

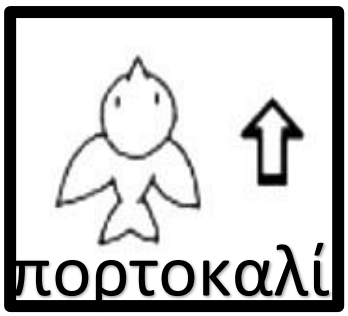

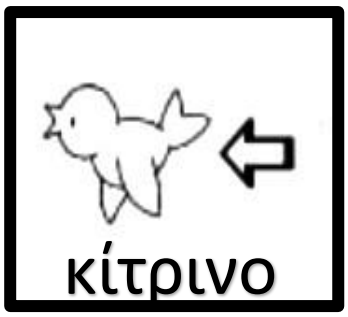

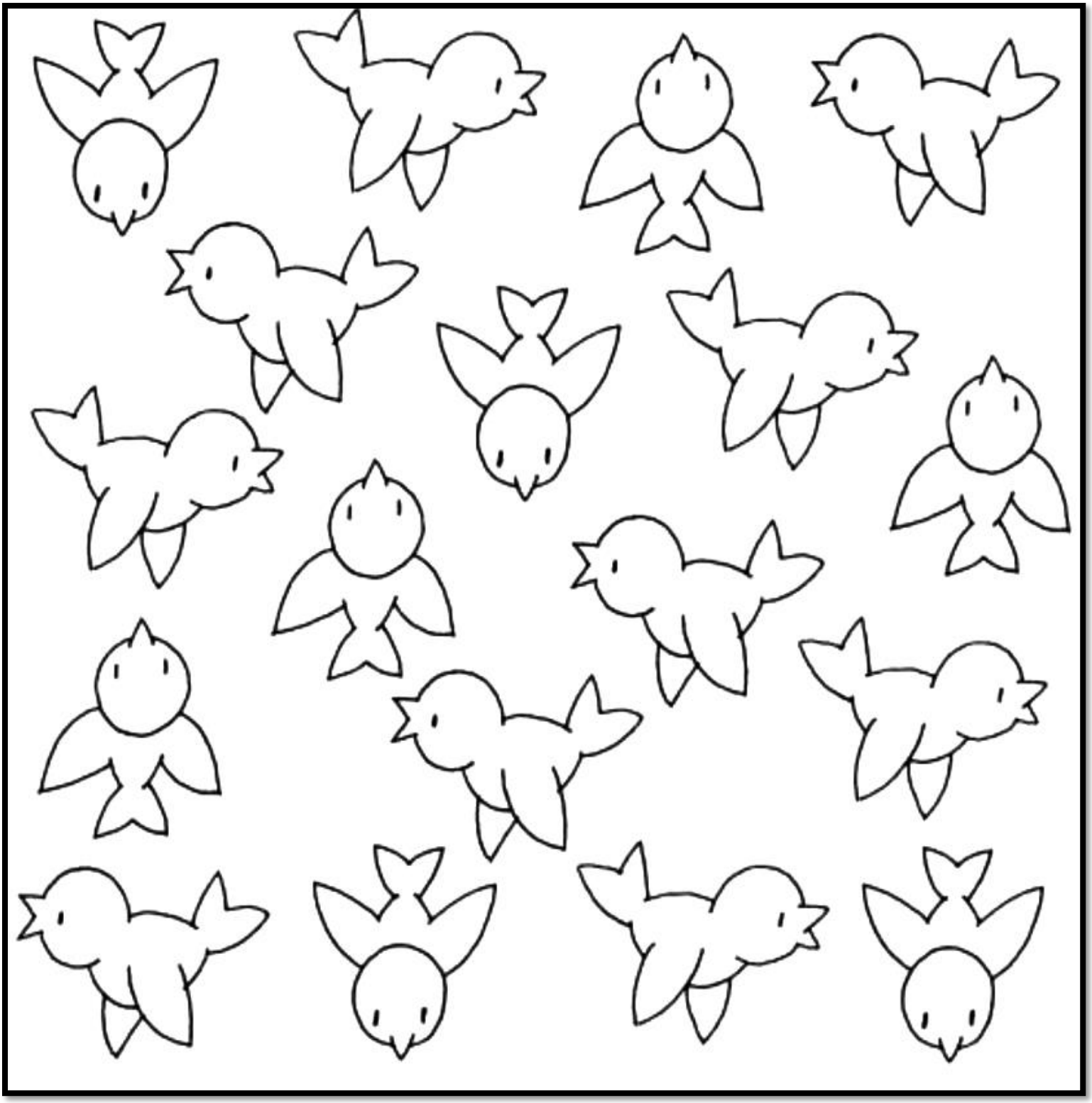

Χρωμάτισε τα σπουργίτια σύμφωνα με το χρώμα.

Όνομα:

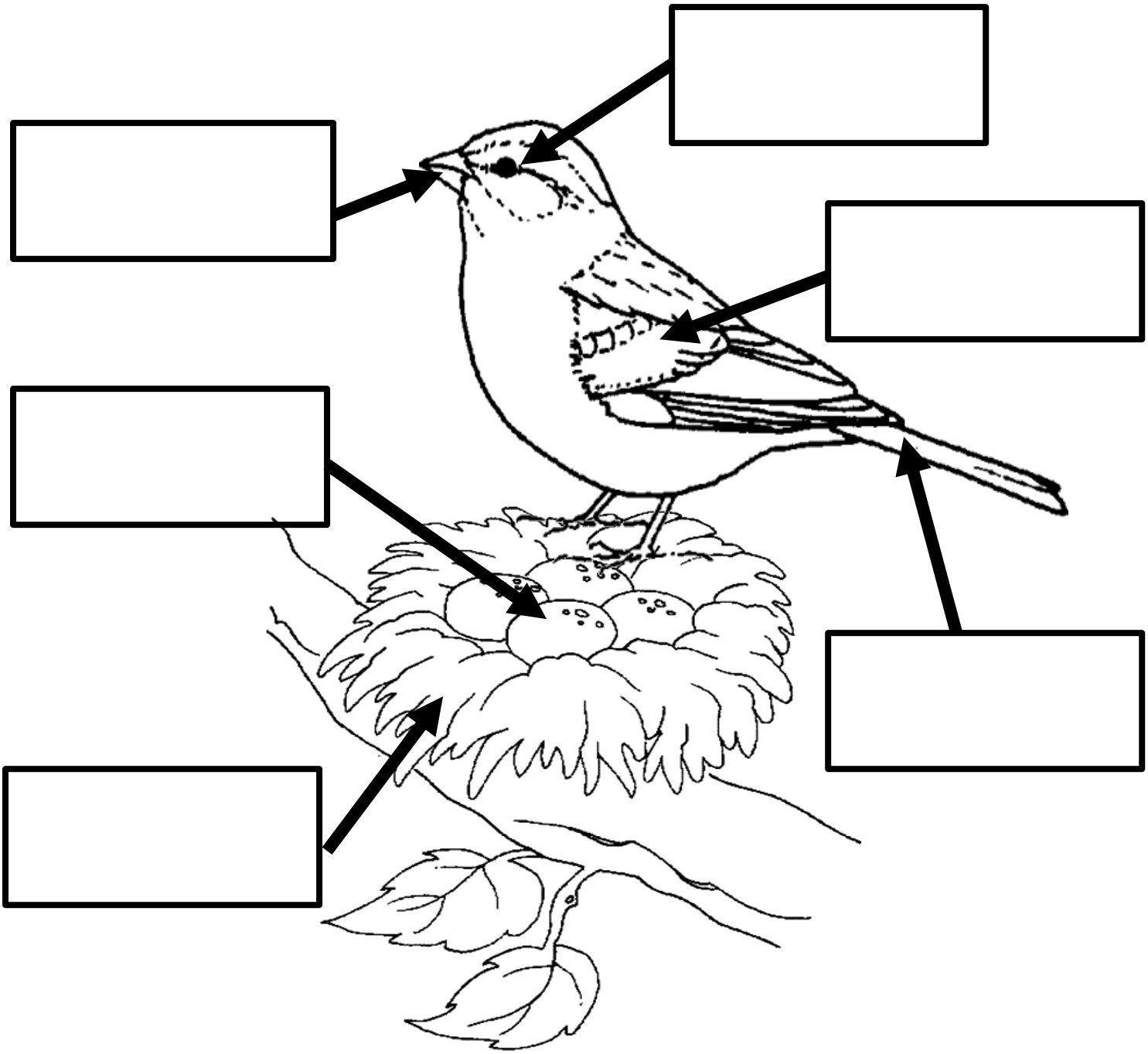

Κόψε και κόλλησε τις λέξεις στη σωστή θέση. Χρωμάτισε την εικόνα.

ράμφος	φωλιά	ουρά
φτερά	μάτια	αυγά

Όνομα:

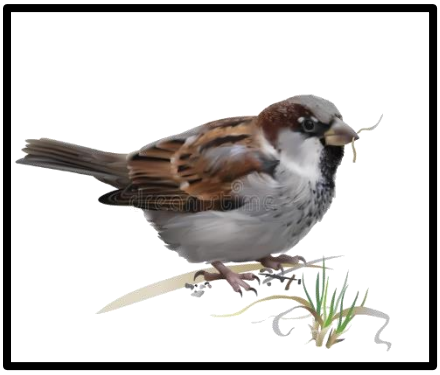

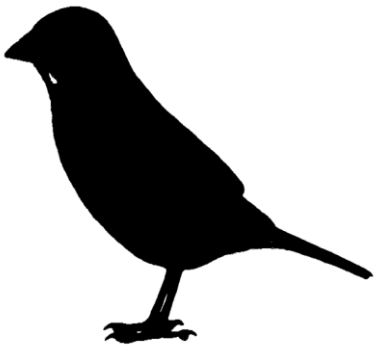

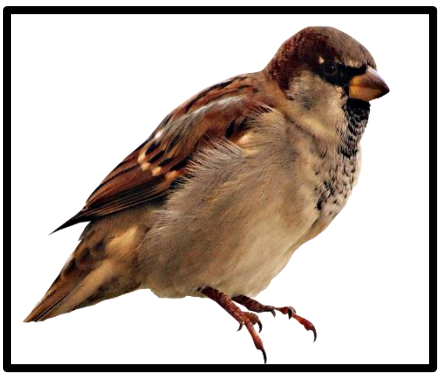

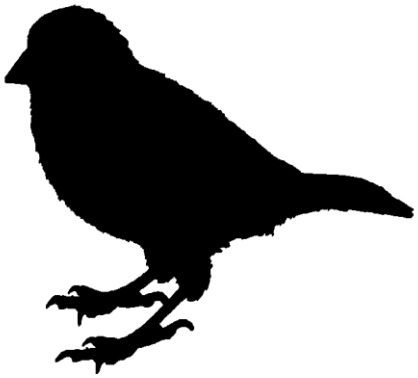

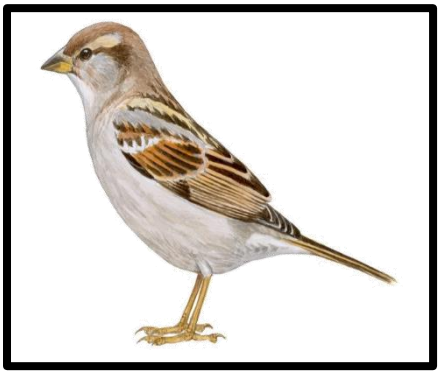

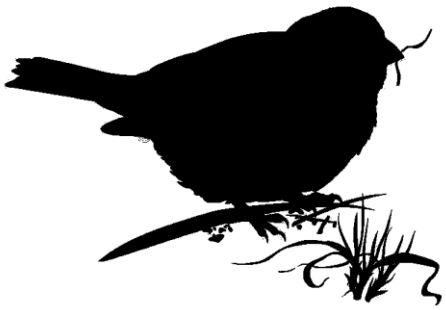

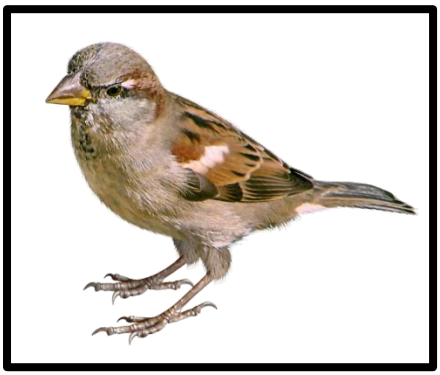

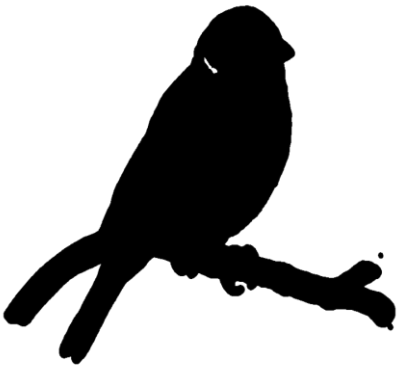

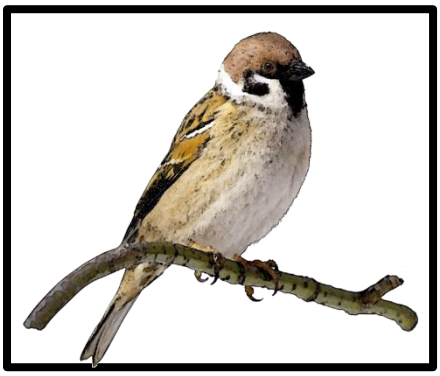

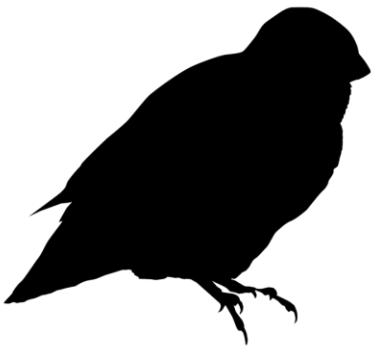

Ένωσε κάθε σπουργίτι με τη σκιά του.

Όνομα:

Χρωμάτισε σε κάθε σειρά τόσα σπουργίτια όσα λέει ο αριθμός.

5	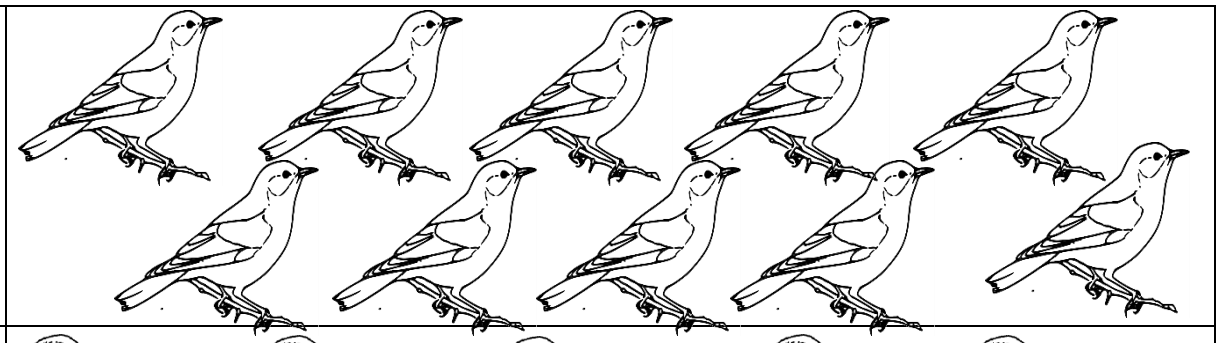
8	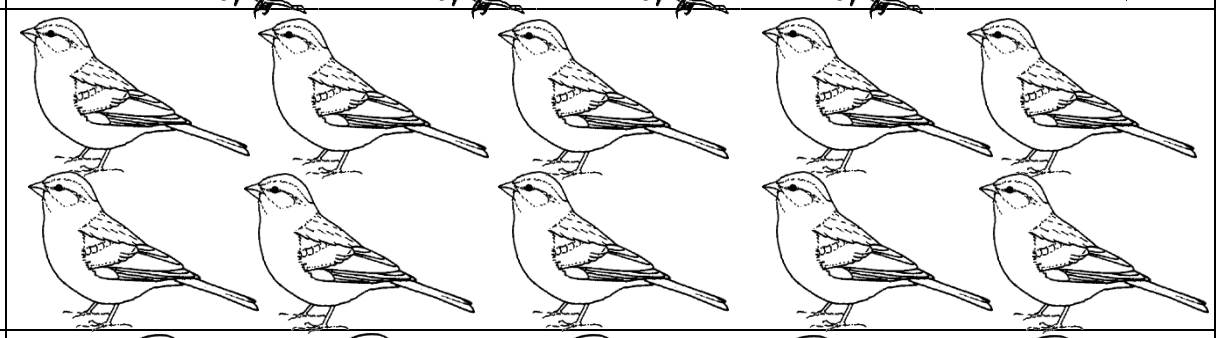
10	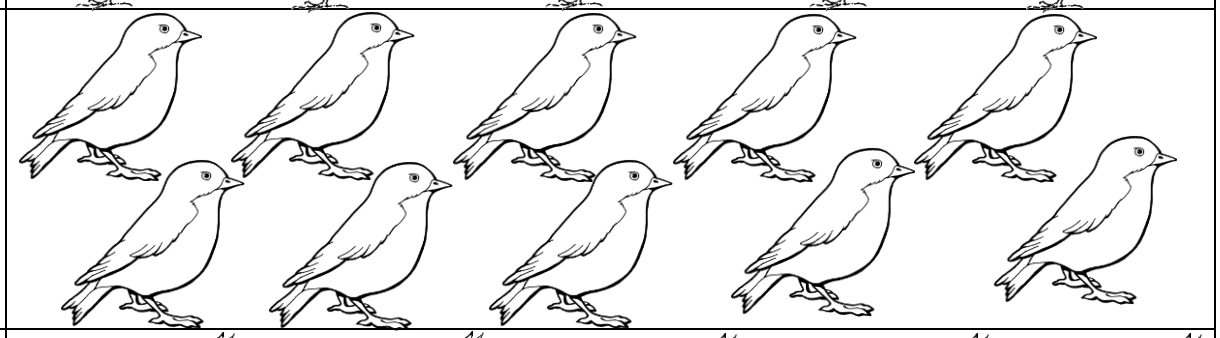
6	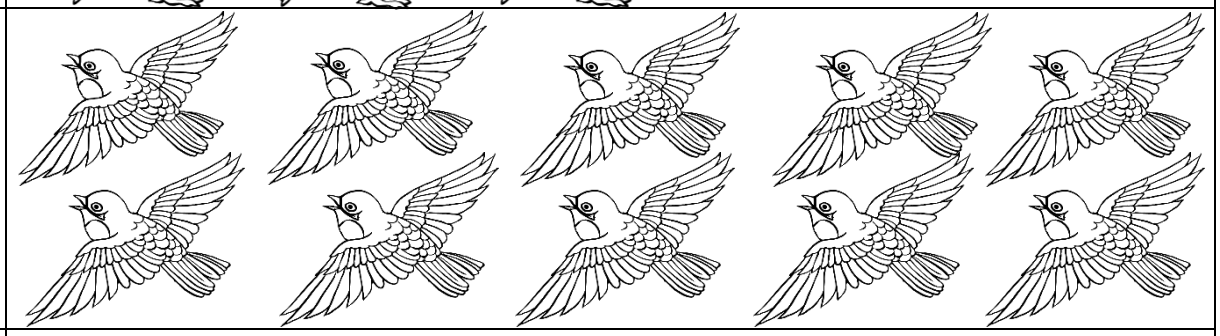
4	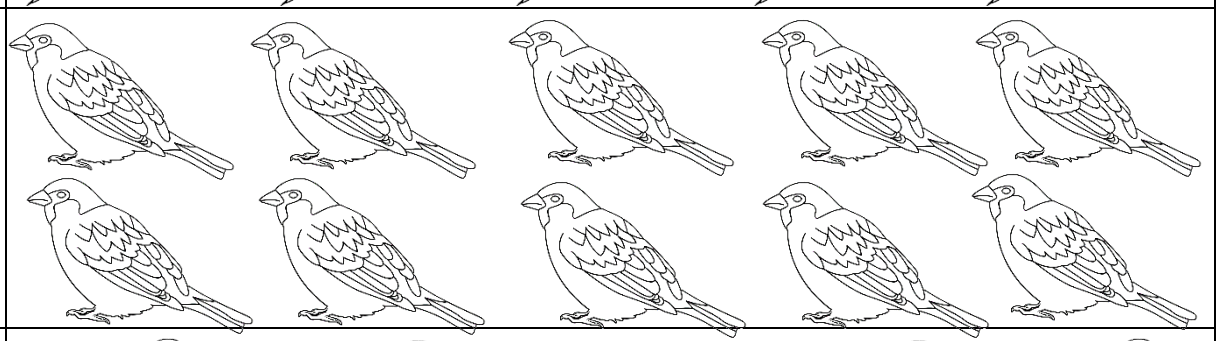
3	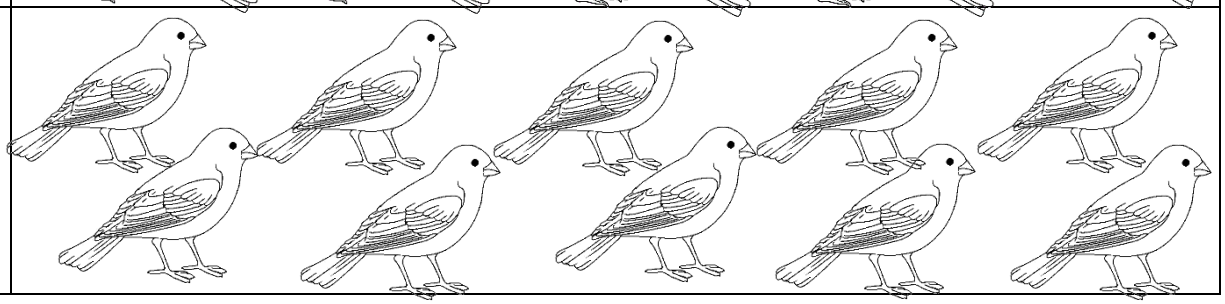

Όνομα:

Λύσε το σταυρόλεξο.

Σταυρόλεξο

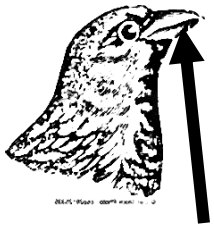 **ΡΑΜΦΟΣ**	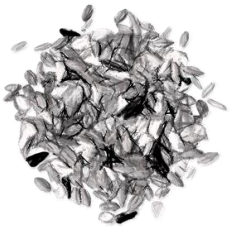 **ΣΠΟΡΟΙ**	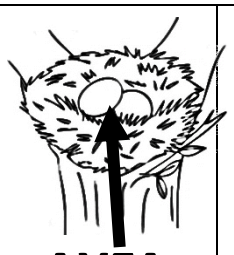 **ΑΥΓΑ**	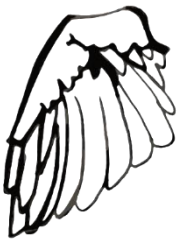 **ΦΤΕΡΑ**	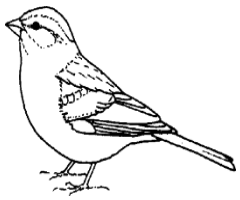 **ΣΠΟΥΡΓΙΤΙ**	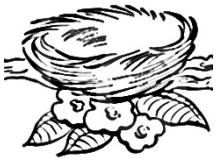 **ΦΩΛΙΑ**

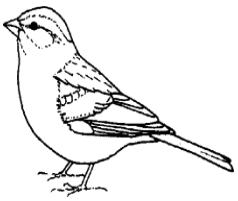

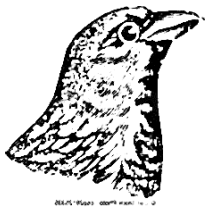

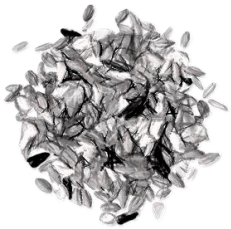

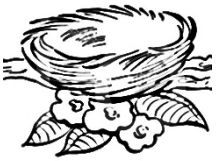

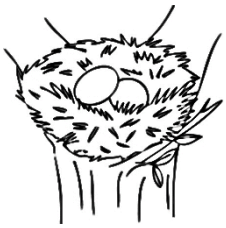

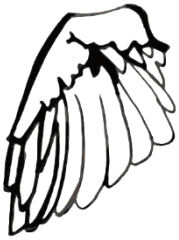

Όνομα:

Βρες που κρύβονται οι λέξεις.

Κρυπτόλεξο

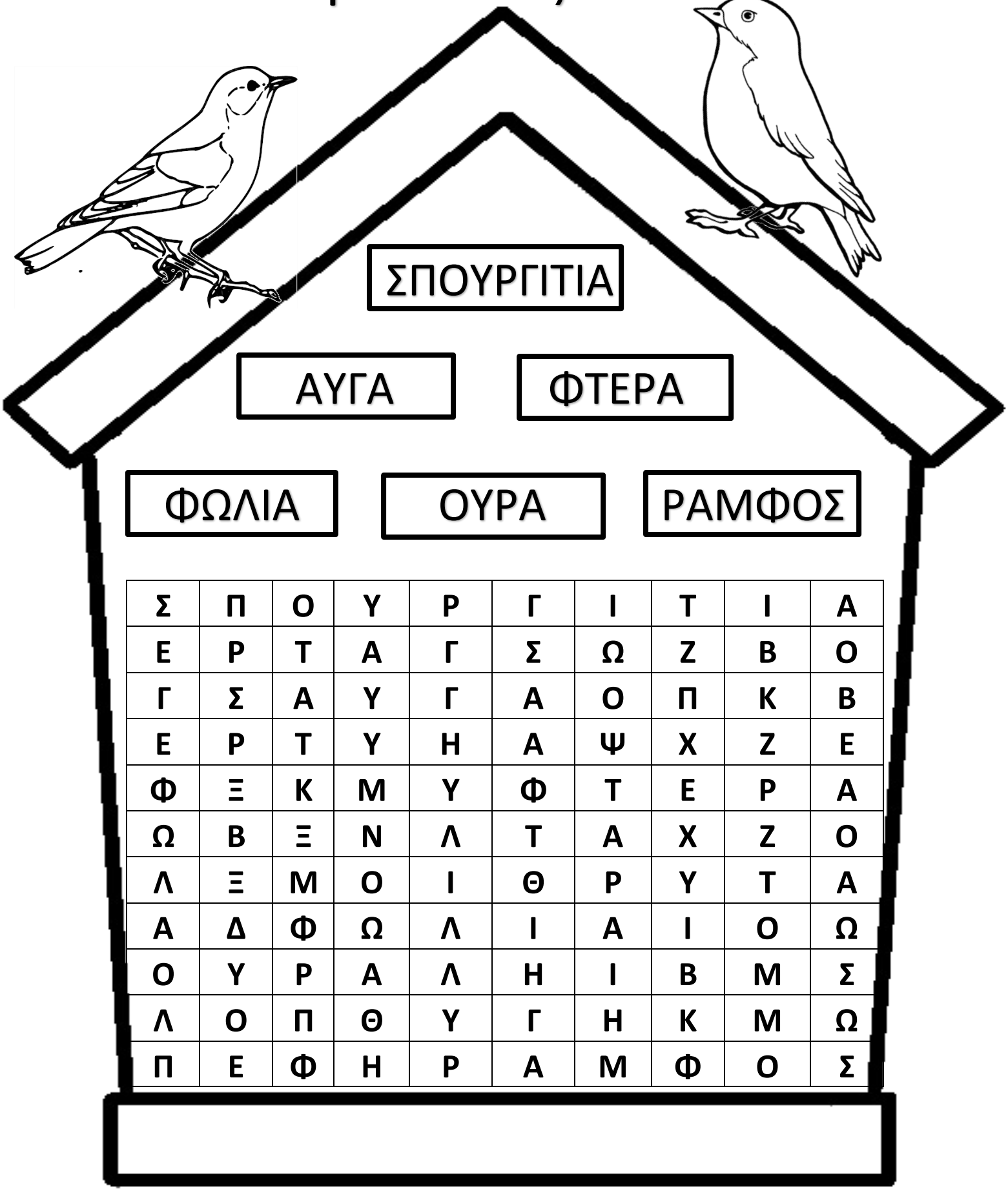

ΣΠΟΥΡΓΙΤΙΑ

ΑΥΓΑ

ΦΤΕΡΑ

ΦΩΛΙΑ

ΟΥΡΑ

ΡΑΜΦΟΣ

Σ	Π	Ο	Υ	Ρ	Γ	Ι	Τ	Ι	Α
Ε	Ρ	Τ	Α	Γ	Σ	Ω	Ζ	Β	Ο
Γ	Σ	Α	Υ	Γ	Α	Ο	Π	Κ	Β
Ε	Ρ	Τ	Υ	Η	Α	Ψ	Χ	Ζ	Ε
Φ	Ξ	Κ	Μ	Υ	Φ	Τ	Ε	Ρ	Α
Ω	Β	Ξ	Ν	Λ	Τ	Α	Χ	Ζ	Ο
Λ	Ξ	Μ	Ο	Ι	Θ	Ρ	Υ	Τ	Α
Α	Δ	Φ	Ω	Λ	Ι	Α	Ι	Ο	Ω
Ο	Υ	Ρ	Α	Λ	Η	Ι	Β	Μ	Σ
Λ	Ο	Π	Θ	Υ	Γ	Η	Κ	Μ	Ω
Π	Ε	Φ	Η	Ρ	Α	Μ	Φ	Ο	Σ

Όνομα:

Μέτρησε και χρωμάτισε το σωστό αριθμό.

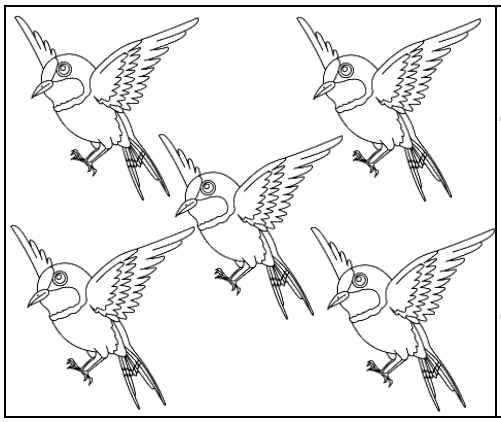

1 5 3

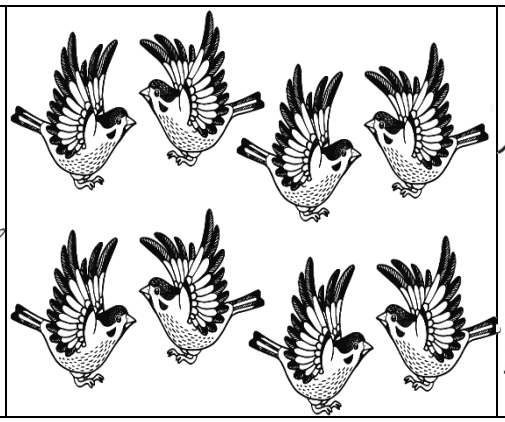

8 6 4

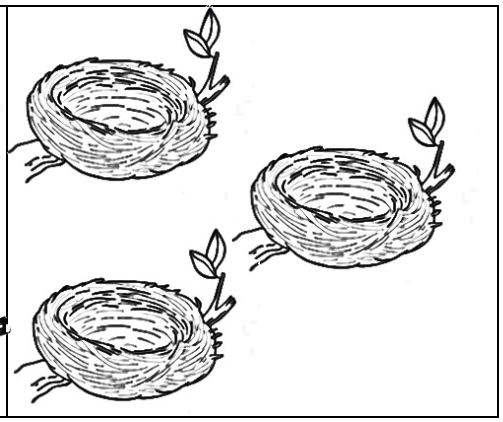

4 2 3

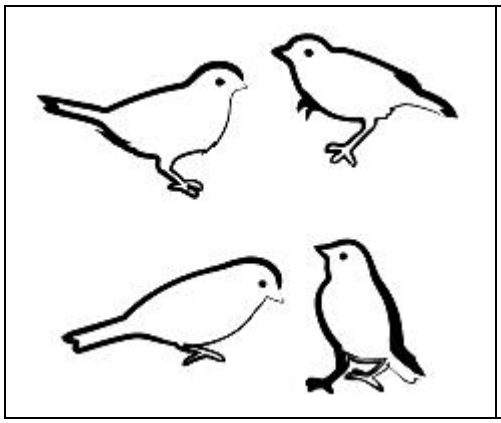

5 4 6

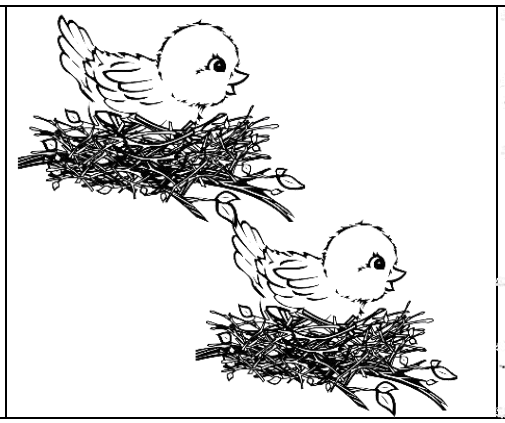

3 1 2

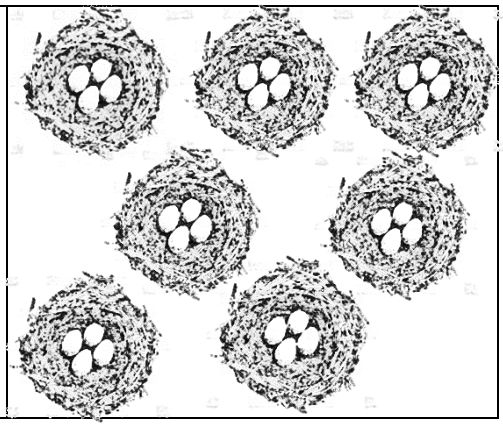

7 9 6

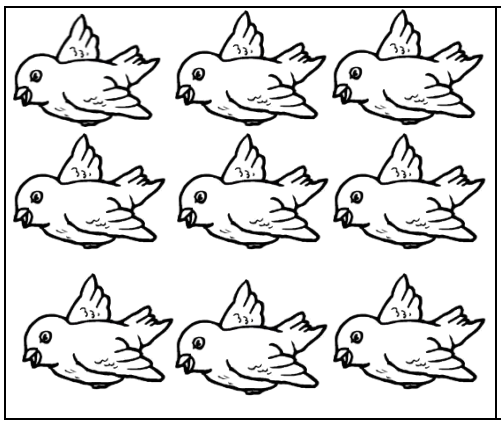

6 10 9

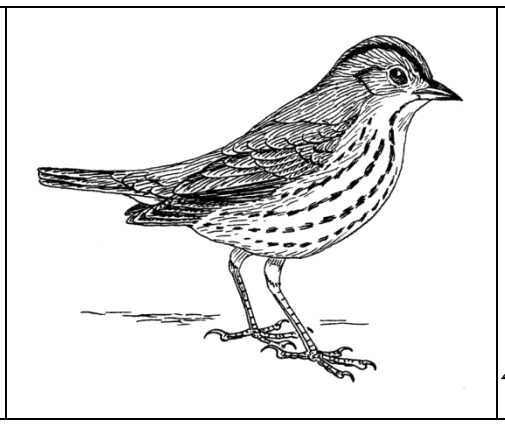

1 7 6

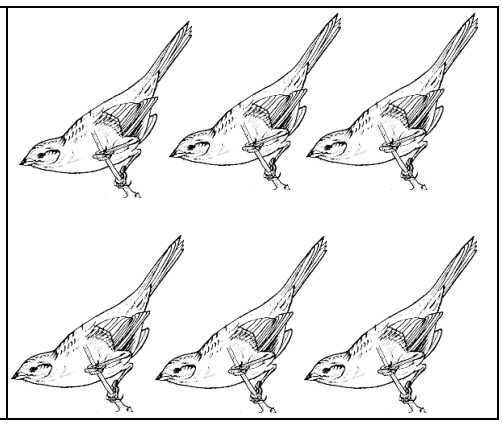

6 7 10

Όνομα:

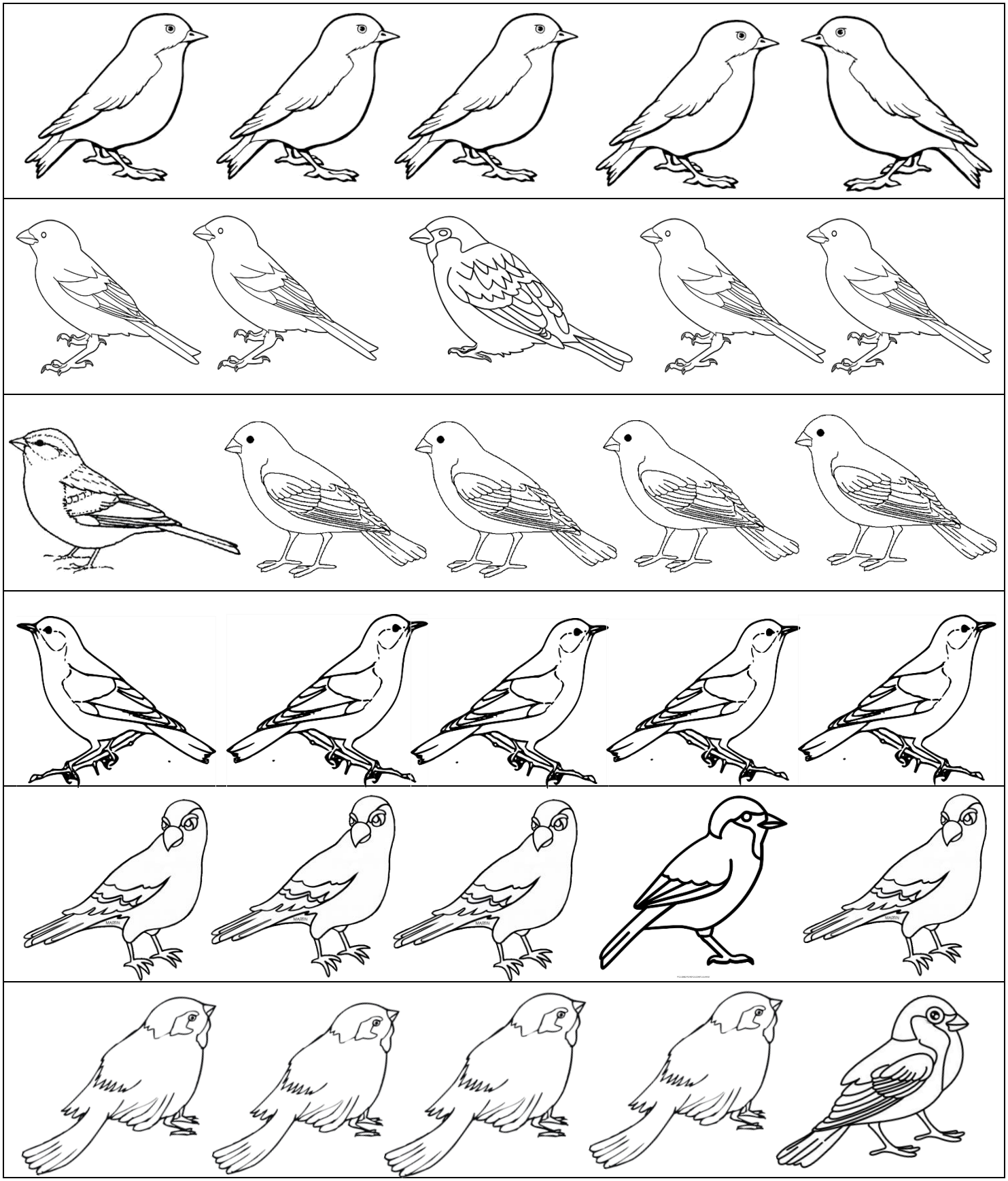

Βρες και χρωμάτισε σε κάθε σειρά μόνο το σπουργίτι που είναι διαφορετικό.

Όνομα:

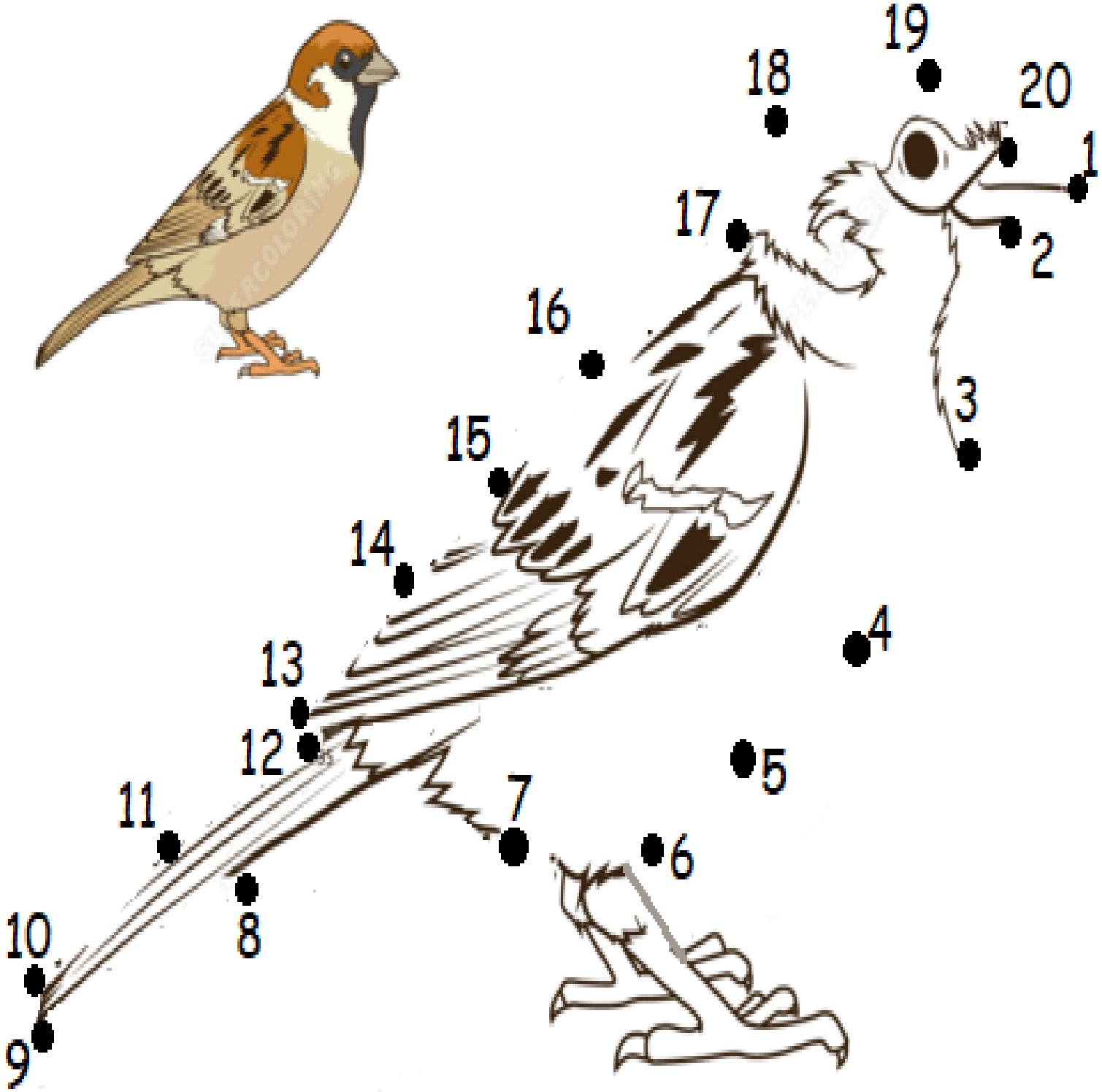

Ένωσε τους αριθμούς από το 1 μέχρι το 20 για να σχηματιστεί η εικόνα.

Στη συνέχεια χρωμάτισέ την.

Όνομα:

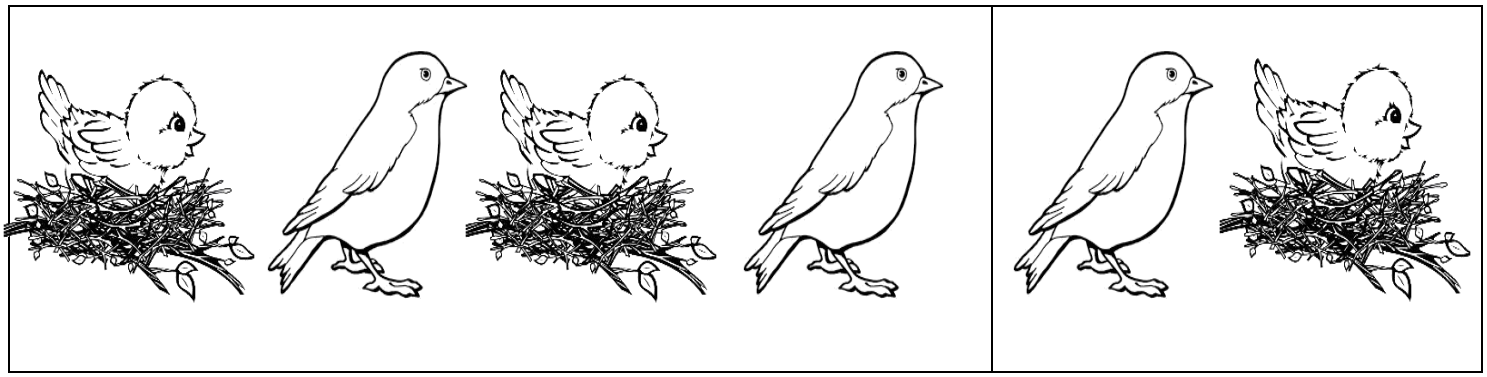

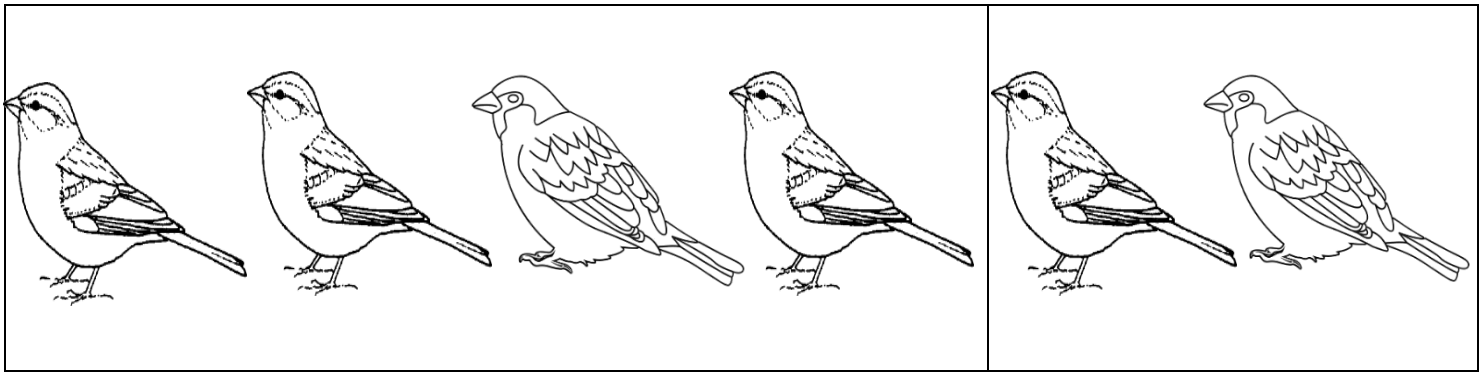

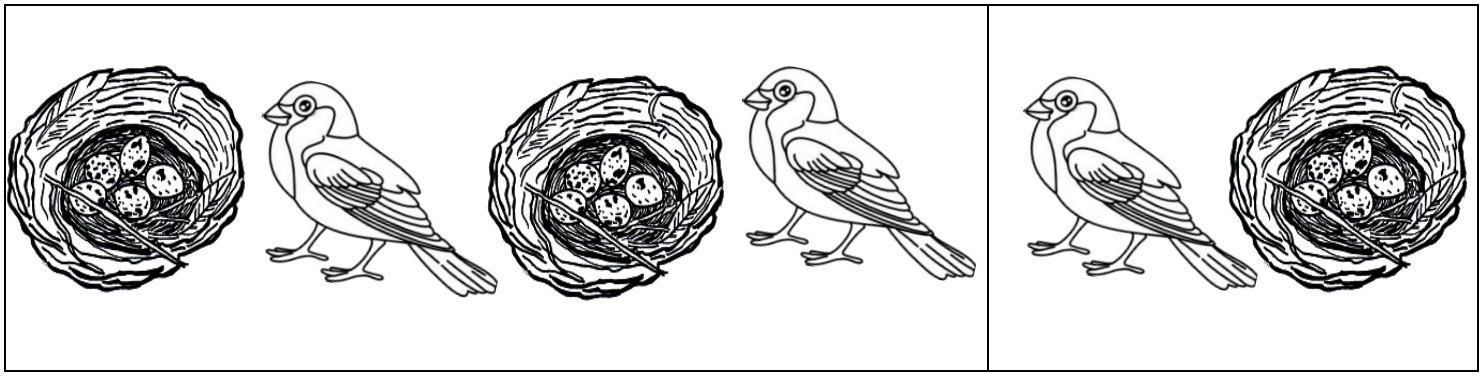

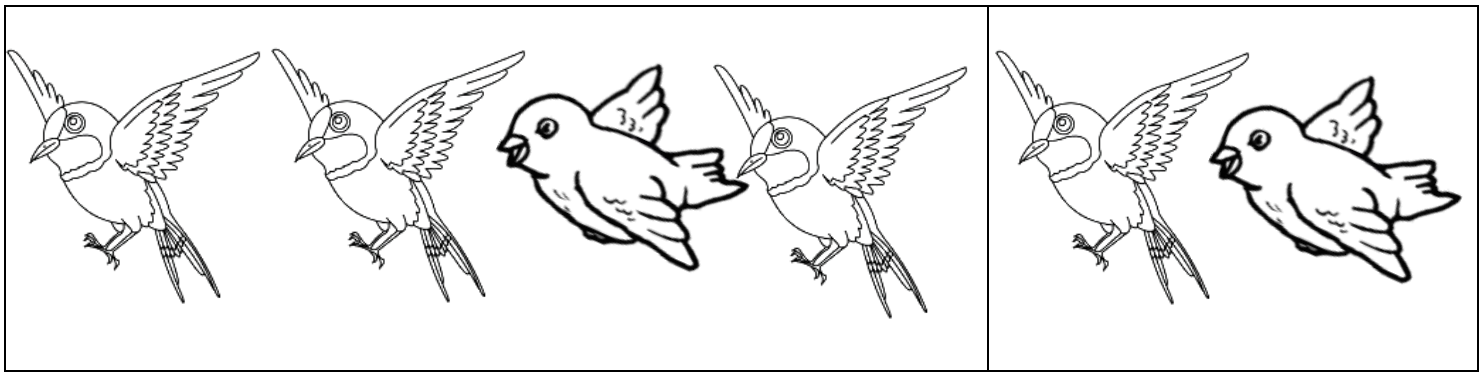

- Παρατήρησε τη σειρά των εικόνων. Μπορείς να βρεις ποιο είναι το επόμενο σχέδιο και να το χρωματίσεις;

Όνομα:

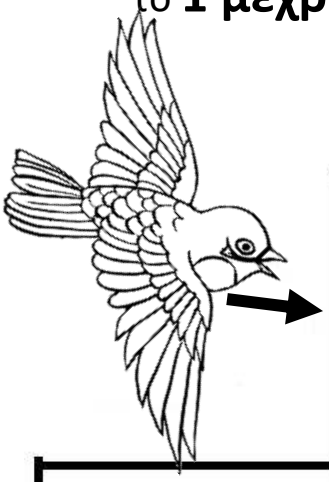

Δείξε το δρόμο στο σπουργιτάκι για να φτάσει στη φωλιά του, μετρώντας από το **1 μέχρι το 9.**

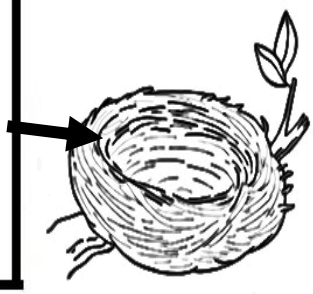

	1	6	2	1
3	2	1	6	7
4	5	4	5	8
4	6	7	1	9
8	6	8	9	

Όνομα:

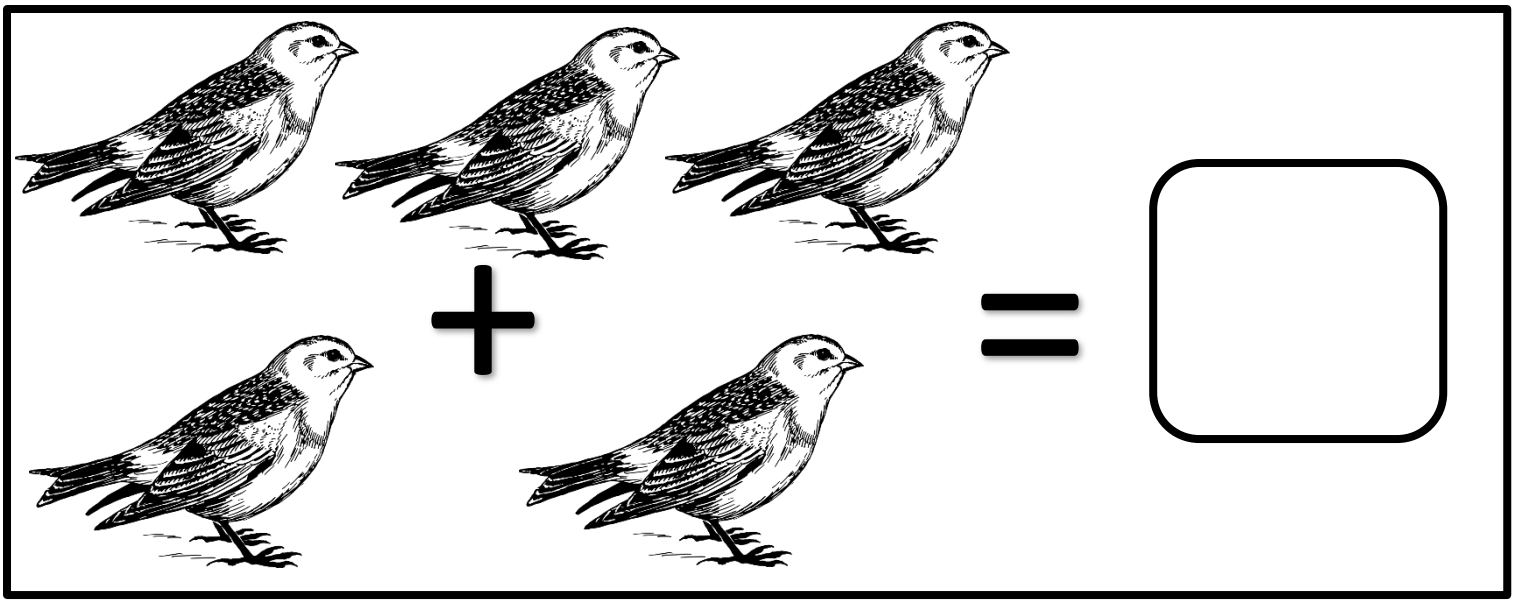

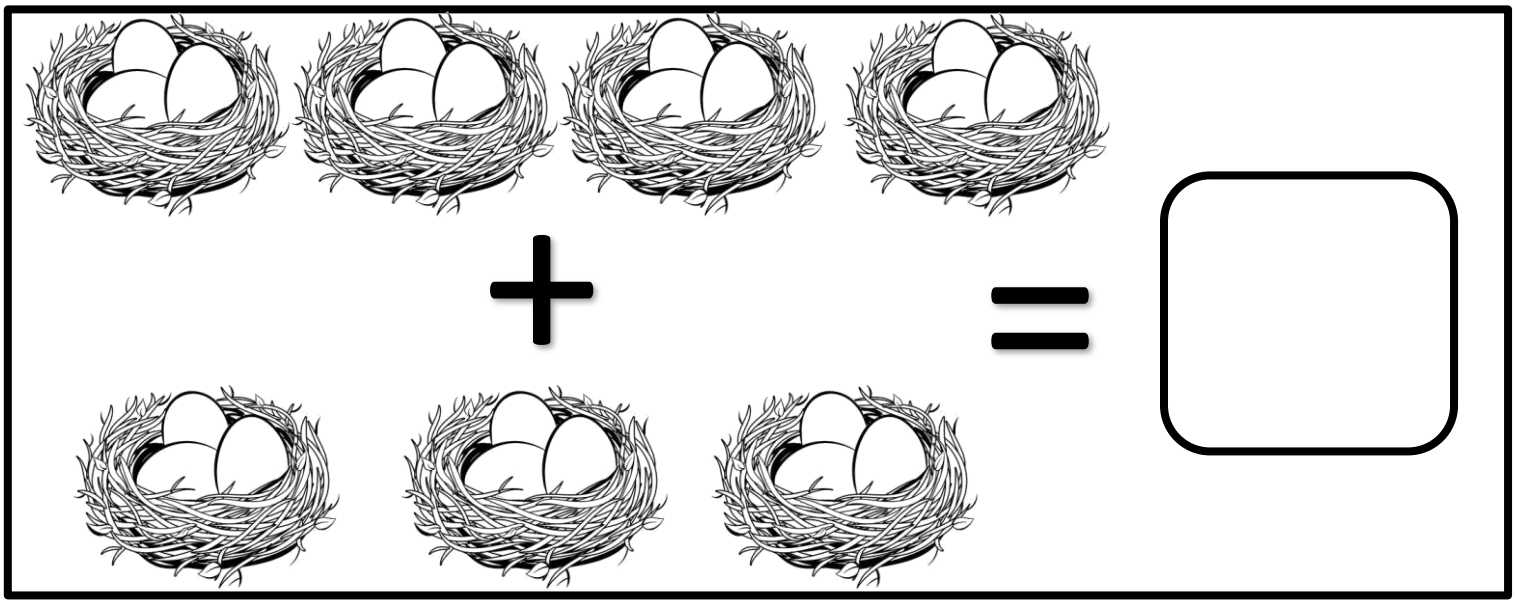

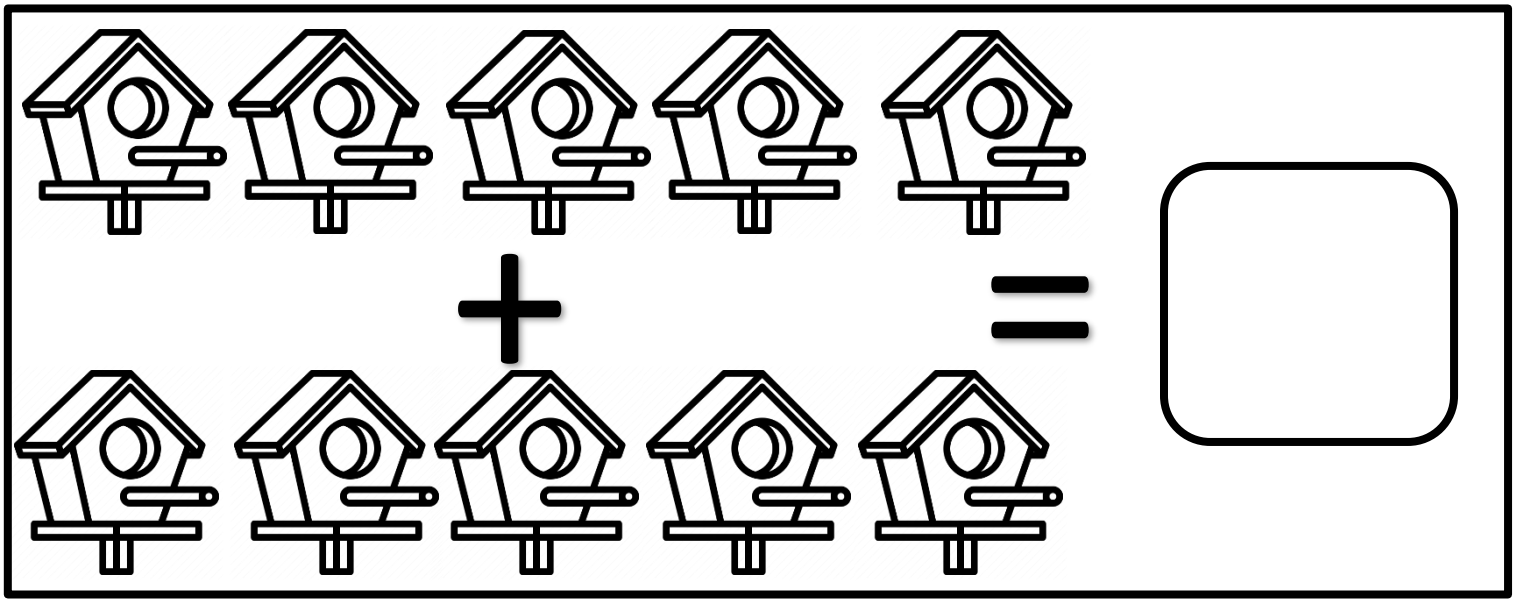

Κάνε τις προσθέσεις και γράψε τον αριθμό.

Όνομα:

Χρωμάτισε τόσα τετράγωνα όσα τα γράμματα κάθε λέξης.

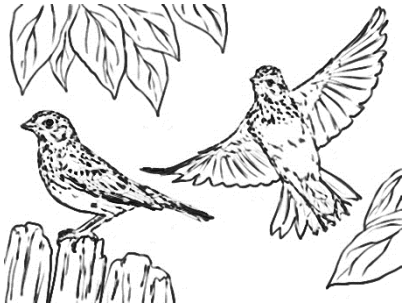

Σ Π Ο Υ Ρ Γ Ι Τ Ι Α

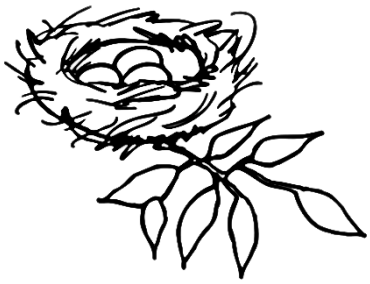

Φ Ω Λ Ι Α

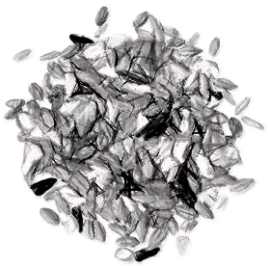

Σ Π Ο Ρ Ο Ι

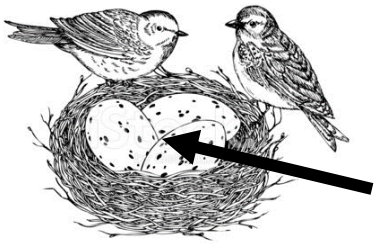

Α Υ Γ Α

Όνομα:

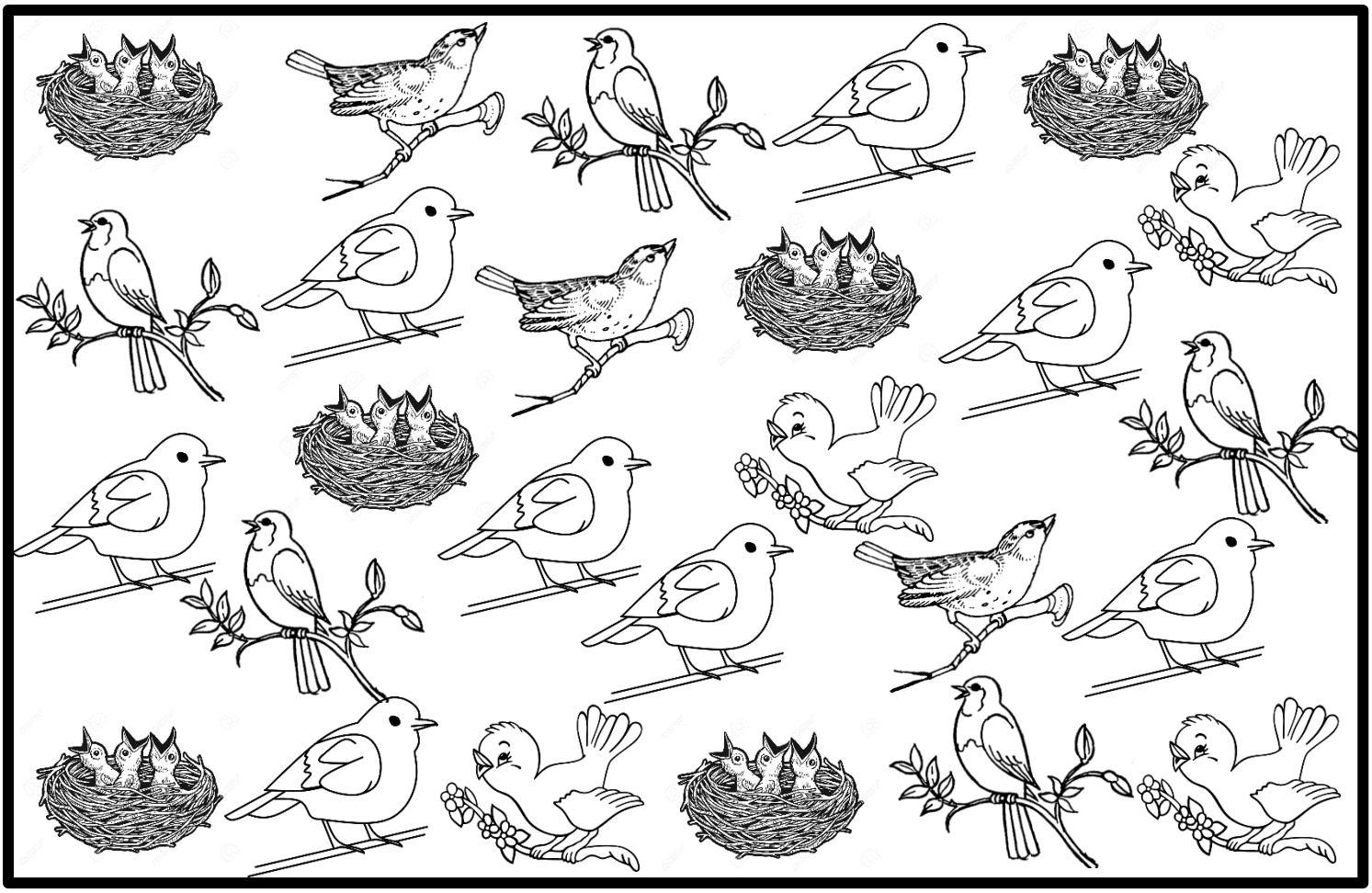

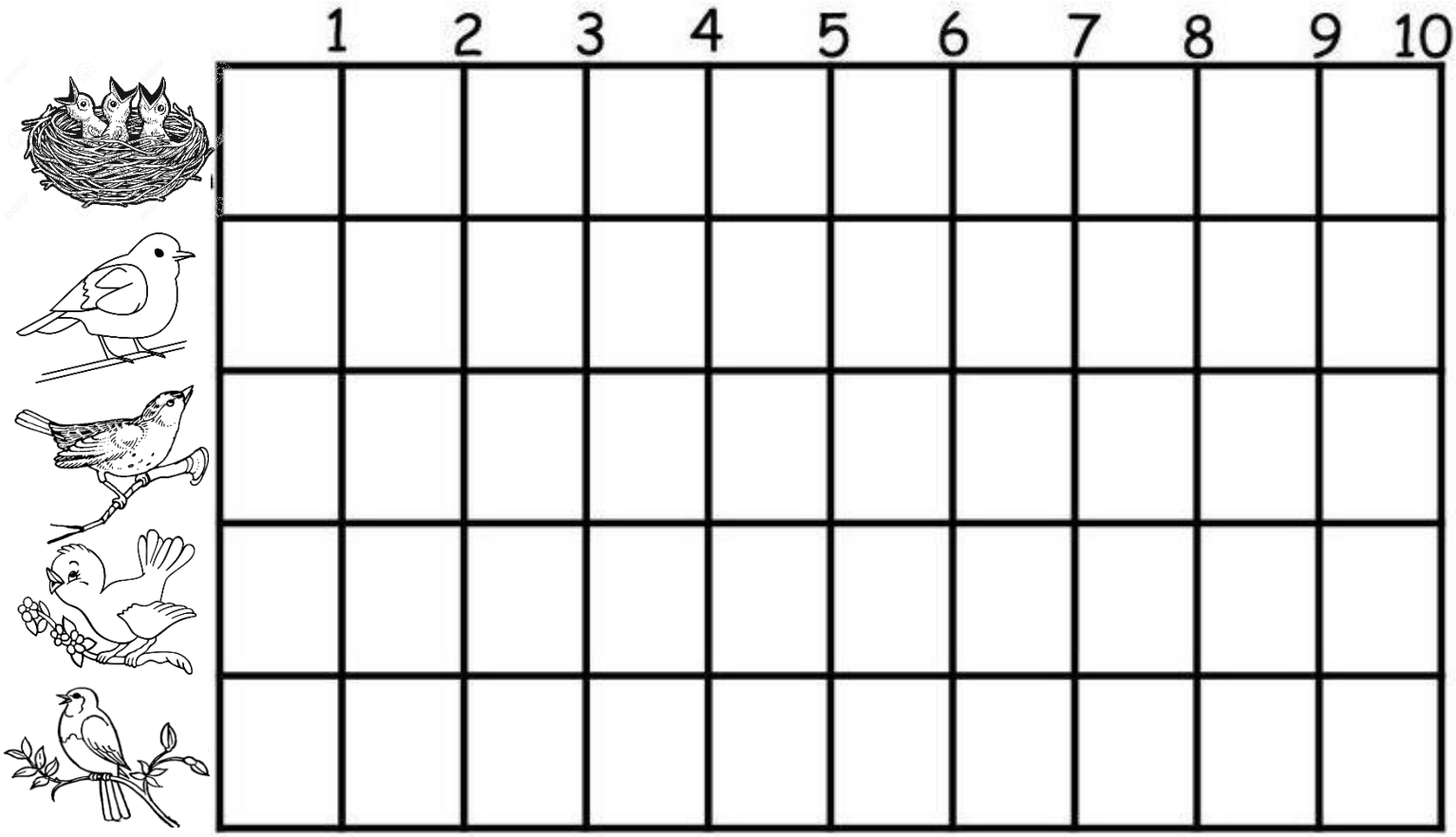

Μέτρησε τις εικόνες και χρωμάτισε τόσα κουτάκια από κάτω όσα είναι η καθεμιά.