ΜΑΘΗΜΑΤΙΚΑ: ΑΡΙΘΜΗΣΗ

Μέτρα τα μάτια ,κύκλωσε τον σωστό αριθμό και γράψτον στο συννεφάκι που είναι δίπλα

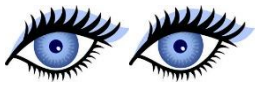	1 4 2
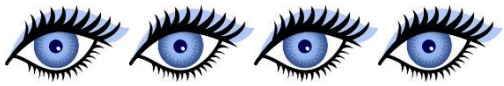	1 2 4
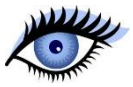	0 2 1
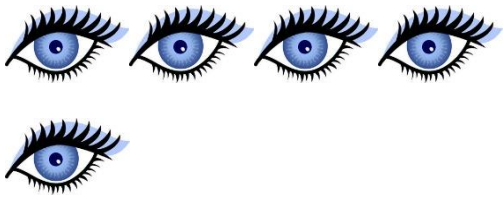	2 5 3
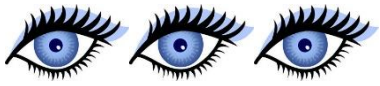	1 3 4
