ΟΝΟΜΑ:

ΗΜΕΡΟΜΗΝΙΑ:

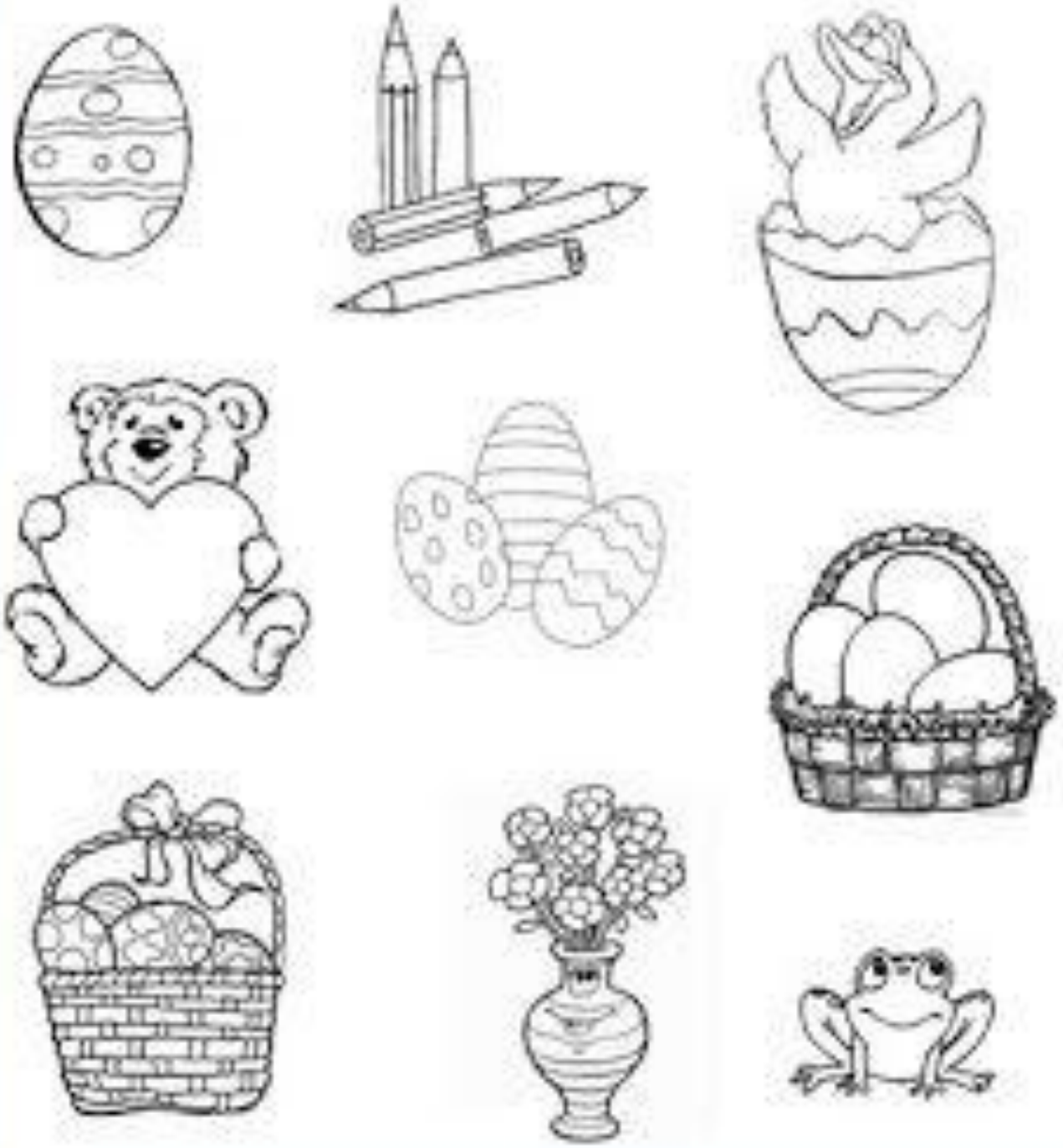

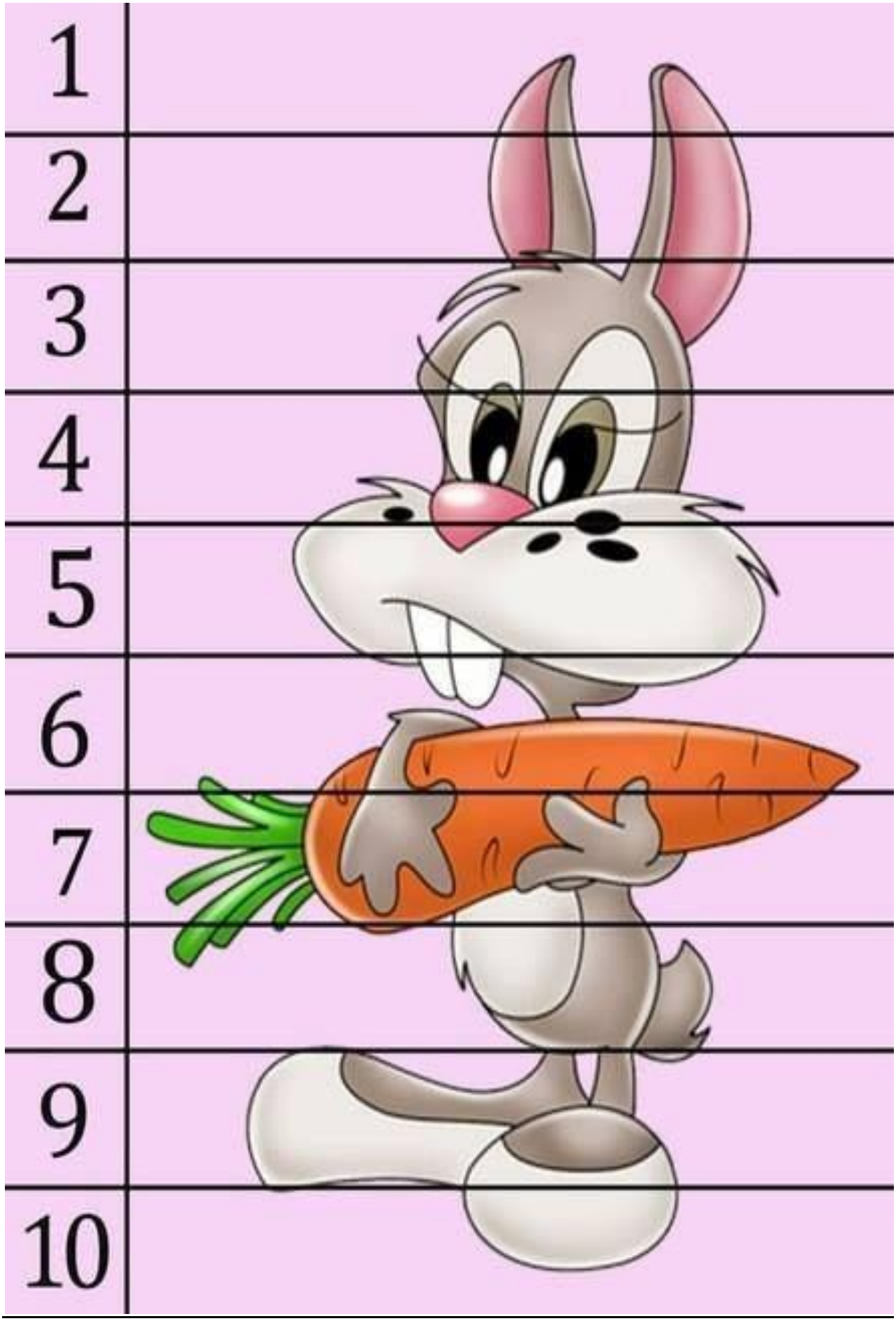

ΧΡΩΜΑΤΙΣΕ ΤΑ ΑΝΤΙΚΕΙΜΕΝΑ ΠΟΥ ΕΧΟΥΝ ΣΧΕΣΗ ΜΕ ΤΟ ΠΑΣΧΑ

1
2
3
4
5
6
7
8
9
10

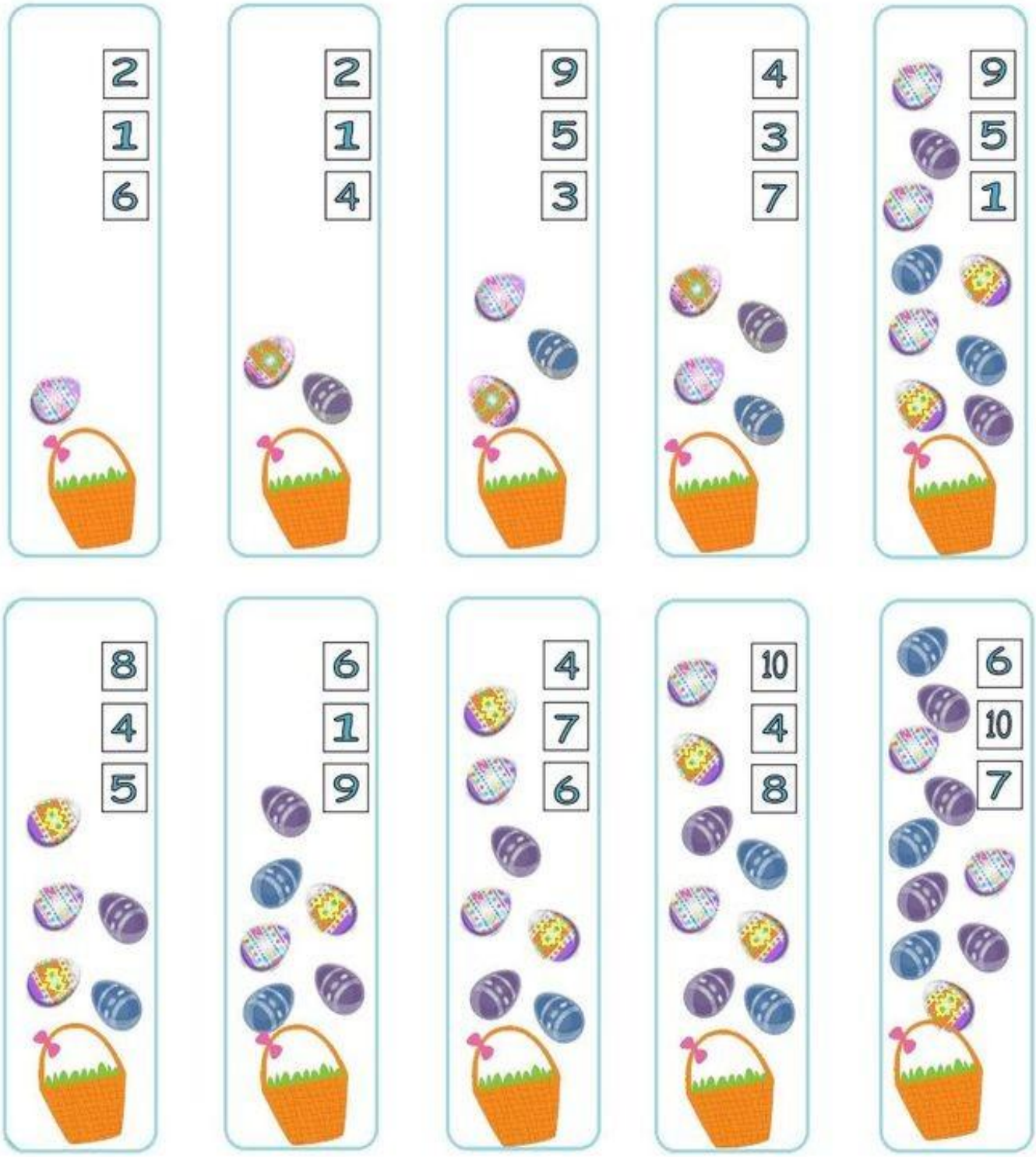
2 1 6
2 1 4
9 5 3
4 3 7
9 5 1
8 4 5
6 1 9
4 7 6
10 4 8
6 10 7

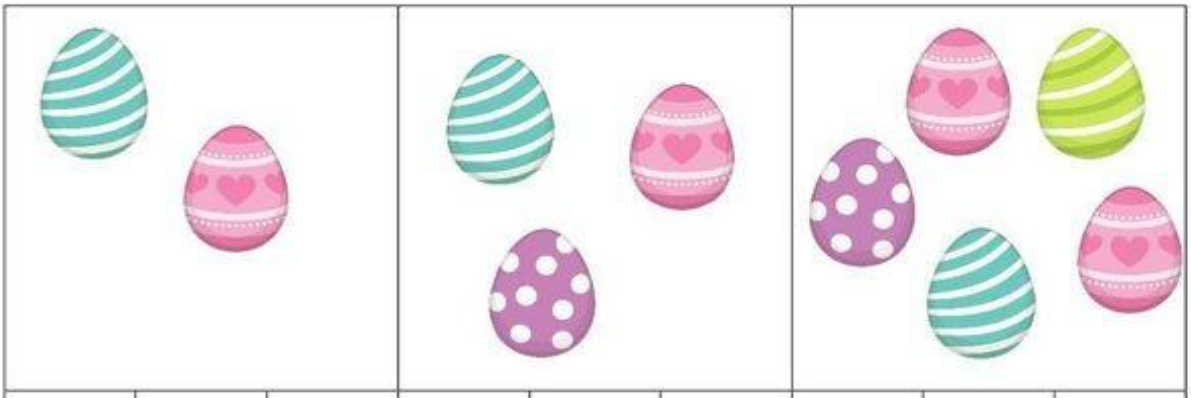

Zoek het goede nummeren doe daarde wasknijper op
(pagina eerst lamineren en daarna losknippen in kaartjes)

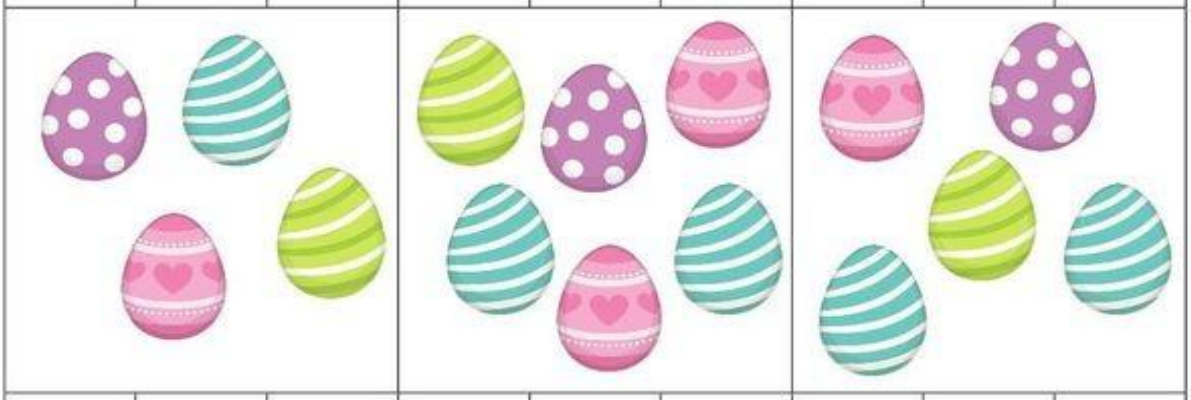

3	2	1	4	3	2	4	6	5

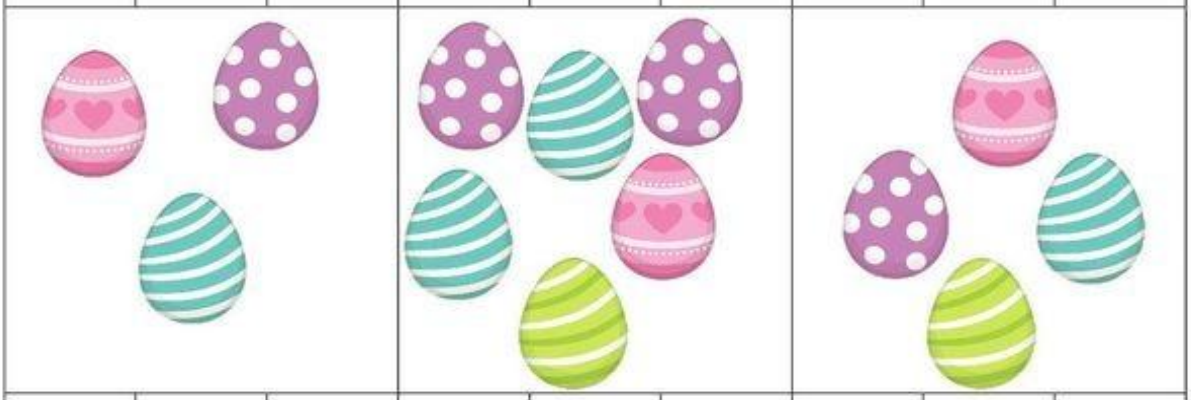

4	5	3	7	5	6	5	4	6

3	4	5	6	5	7	4	3	2

© 2014 www.jufleontine.com Clipart van Pixel Paper Prints

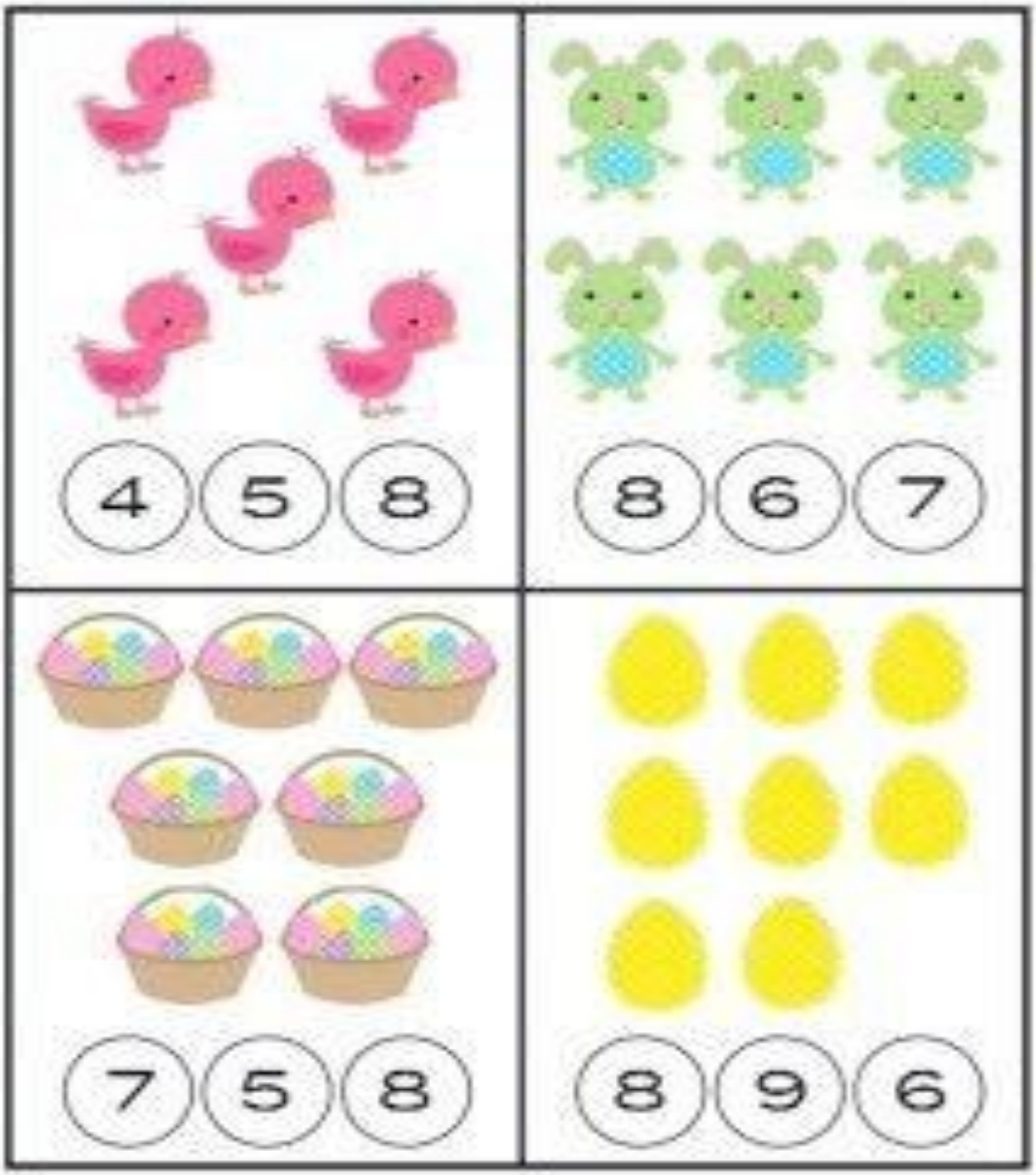
4 5 8
8 6 7
7 5 8
8 9 6

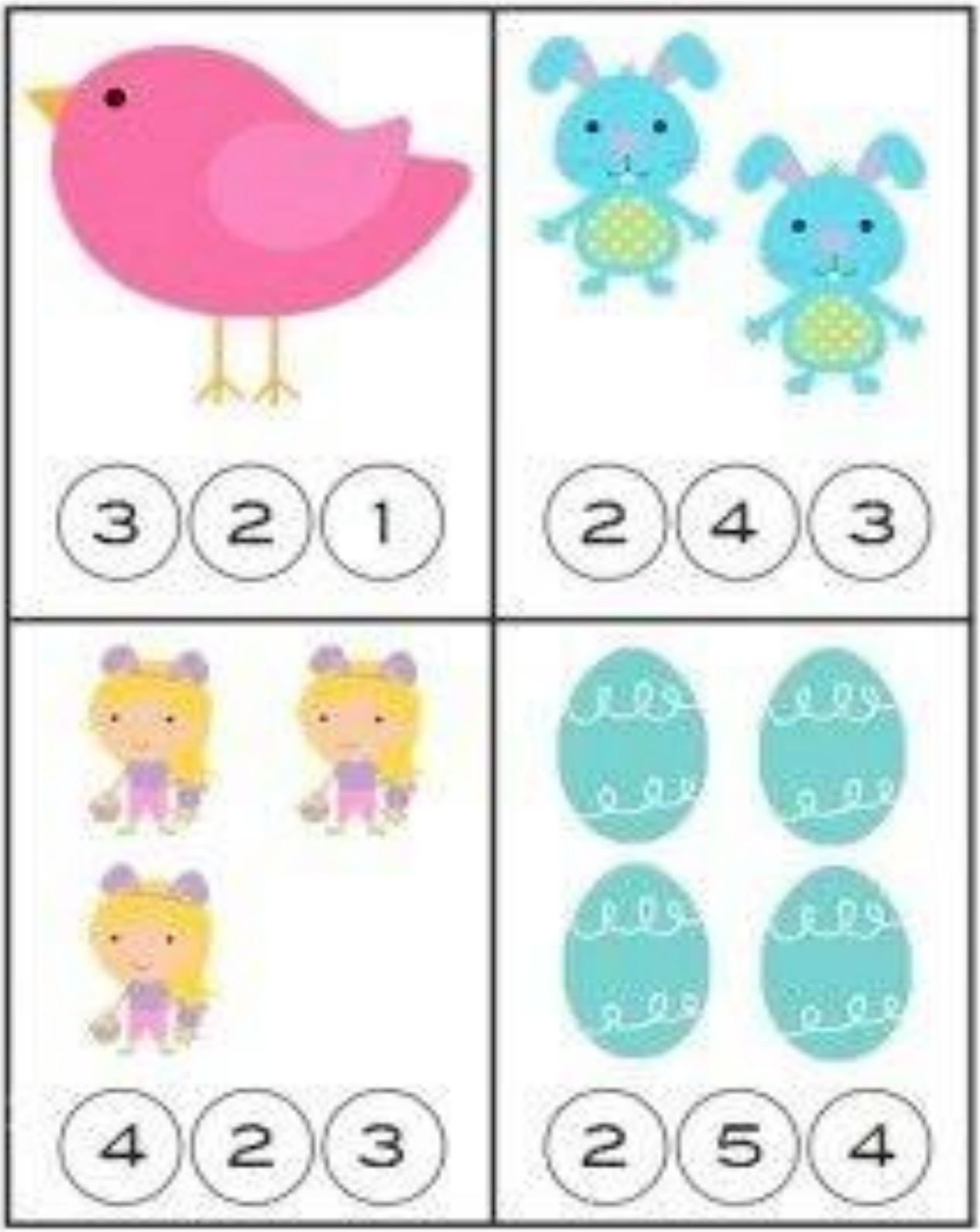
3 2 1
2 4 3
4 2 3
2 5 4

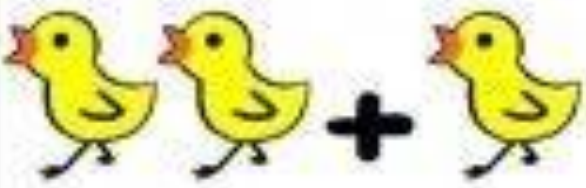

3	4	5

© Seomra Ranga 2014 www.seomraranga.com

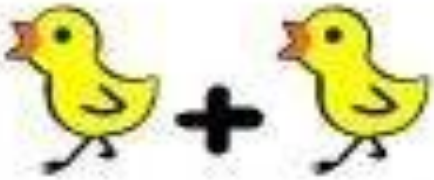

4	3	2

© Seomra Ranga 2014 www.seomraranga.com

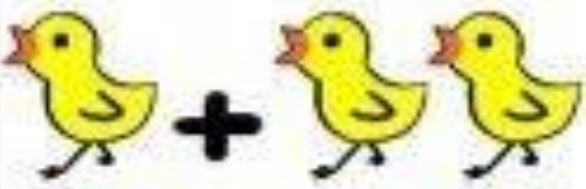

3	4	5

© Seomra Ranga 2014 www.seomraranga.com

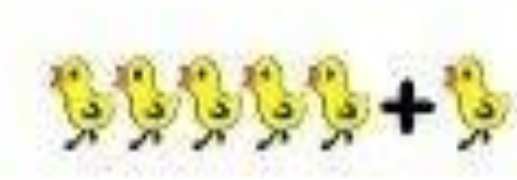

	5	6	7

© Sesenro Ranga 2014 www.sesenroranga.com

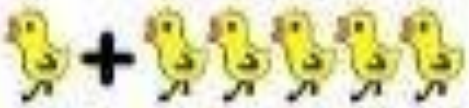

	4	5	6

© Sesenro Ranga 2014 www.sesenroranga.com

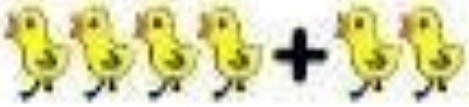

	6	7	8

© Sesenro Ranga 2014 www.sesenroranga.com

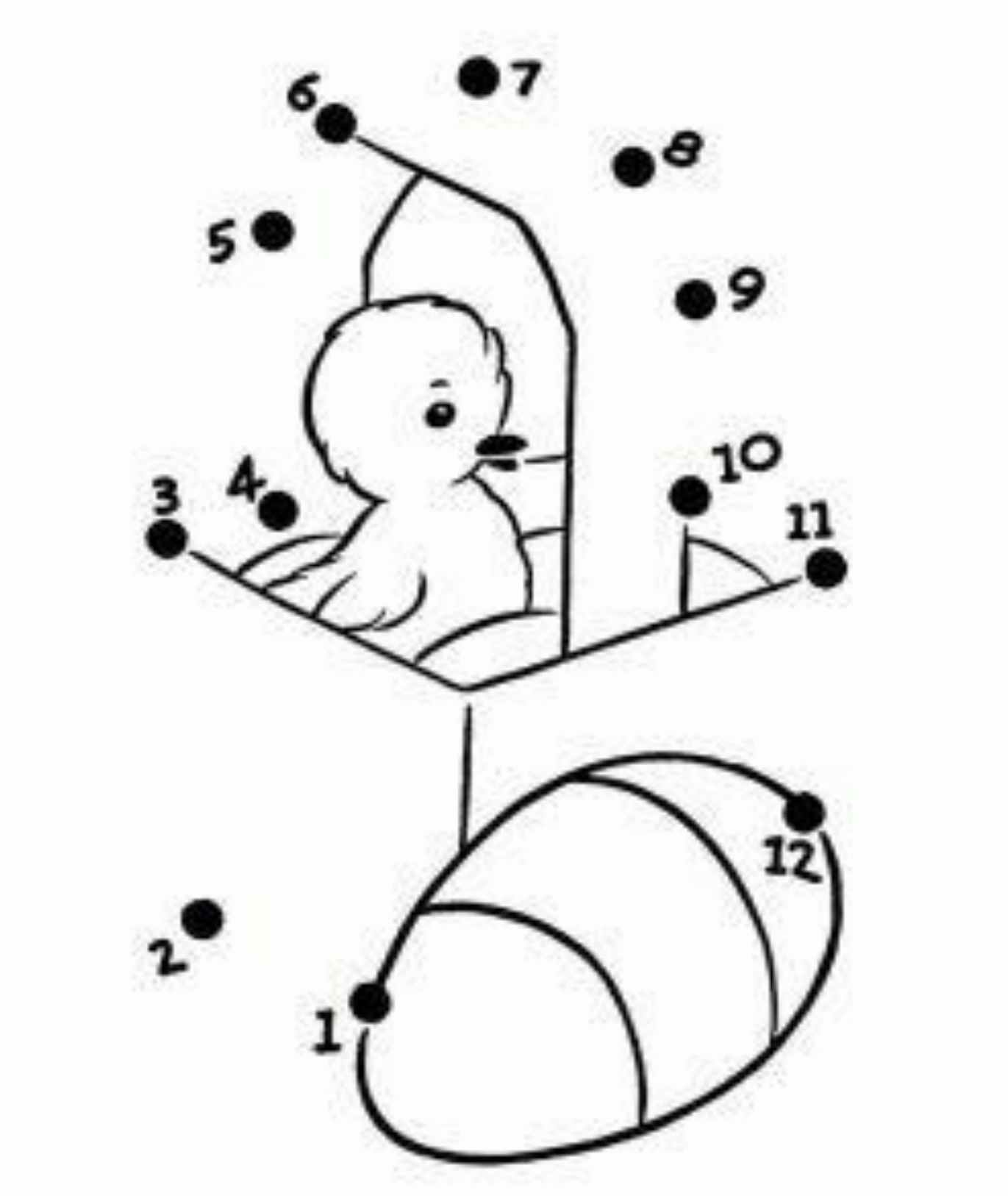
6
7
8
5
9
10
3
4
11
12
2
1

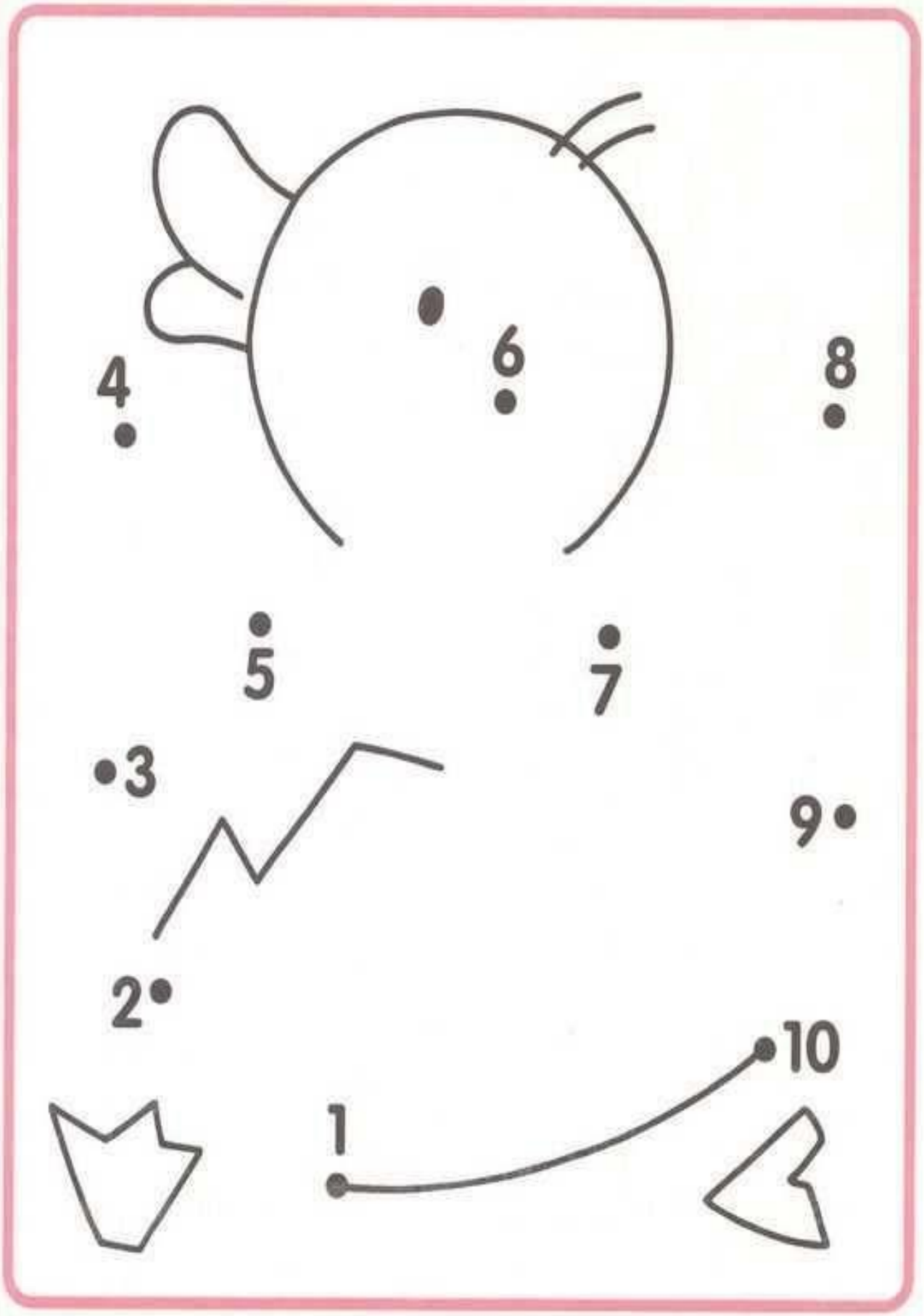
4
6
8
5
7
3
9
2
10
1

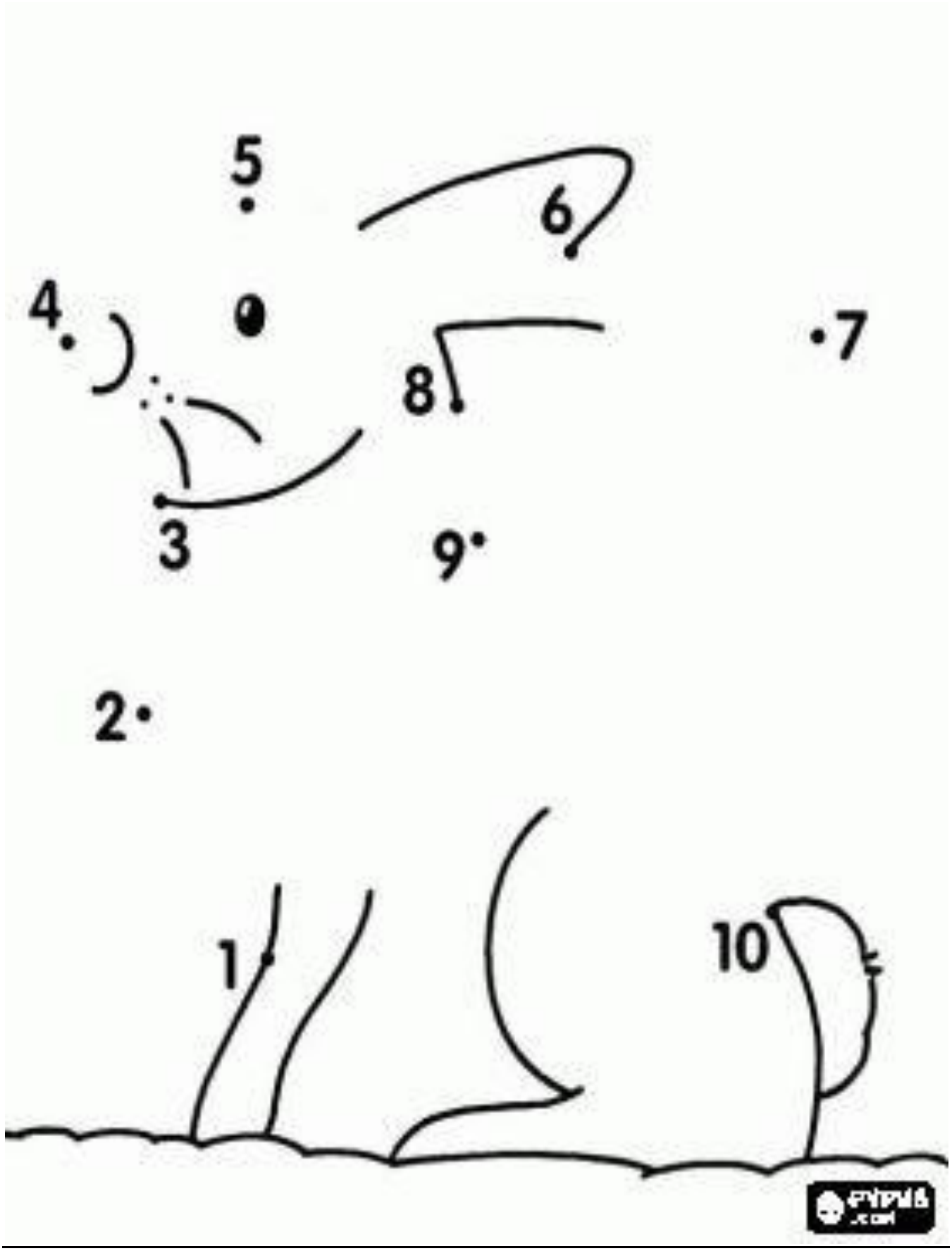
5
6
4
7
8
3
9
2
1
10

Hoeveel eieren zijn het bij elkaar? Tel op.

1 2 3 4 5 6

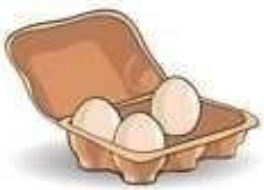 + 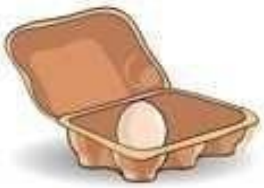 = ☐

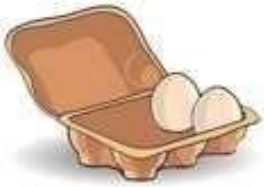 + 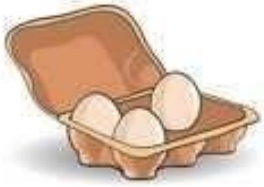 = ☐

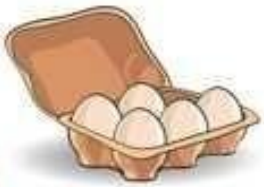 + 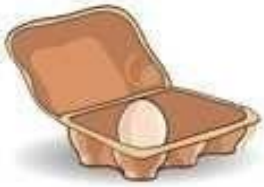 = ☐

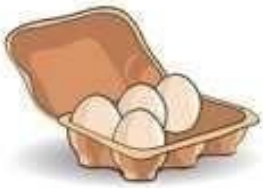 + 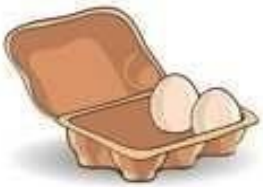 = ☐

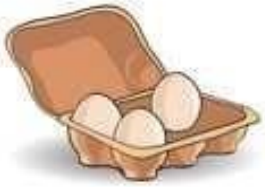 + 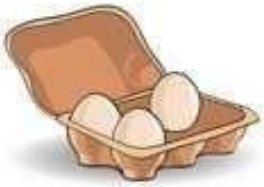 = ☐

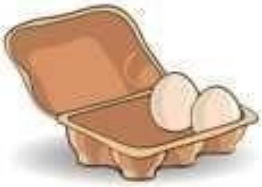 + 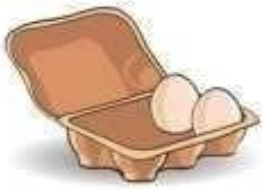 = ☐

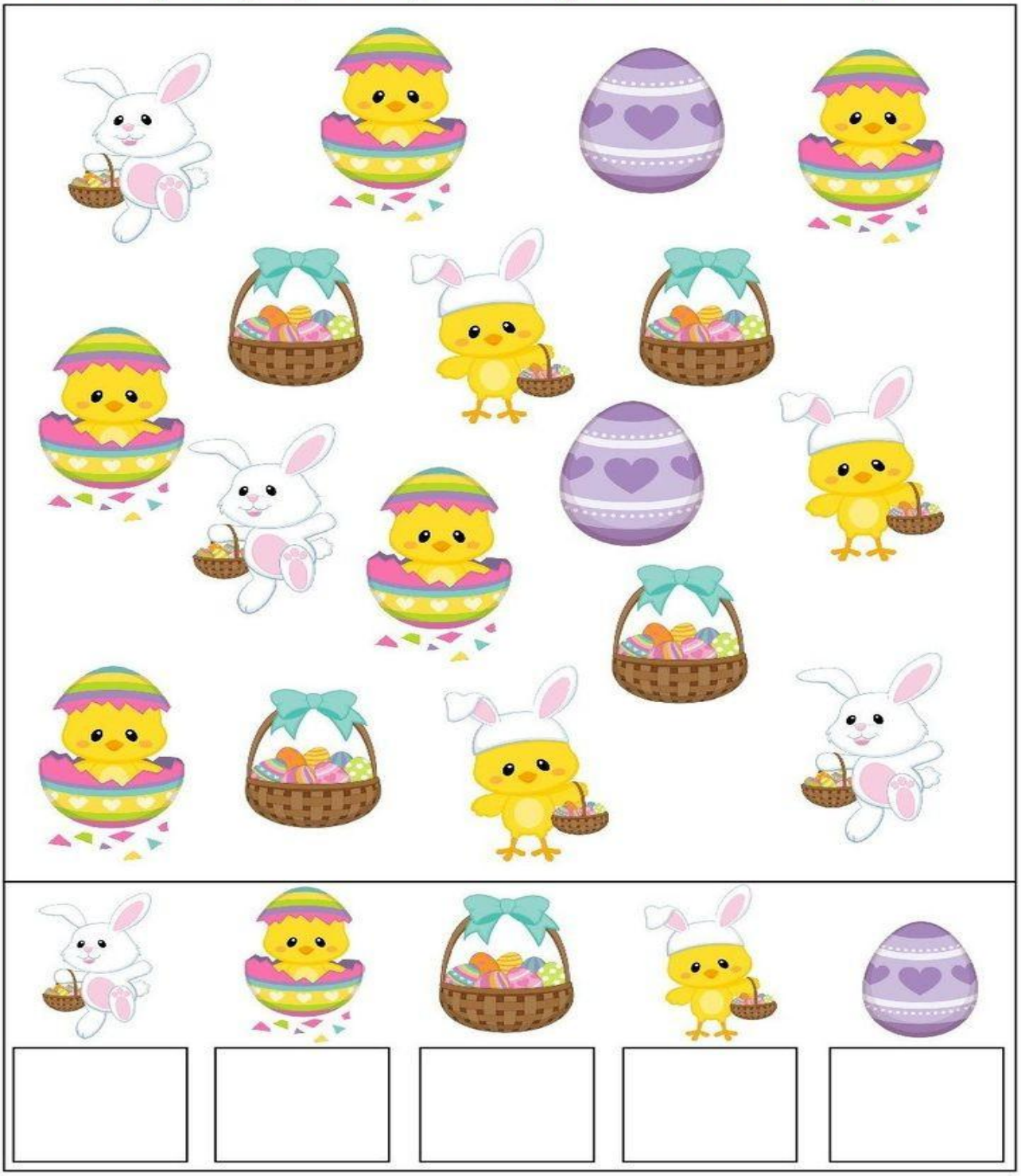

Tel de plaatjes, stempel/schrijf het in het hokje....

© 2014 www.jufleontine.com

Clipart van Pixel Paper Prints

Φύλλο Εργασίας
Μαθηματικά με Πασχαλινά Αυγά

Μέτρησε πόσα αυγά έχει κάθε καλάθι και γράψε τον αριθμό

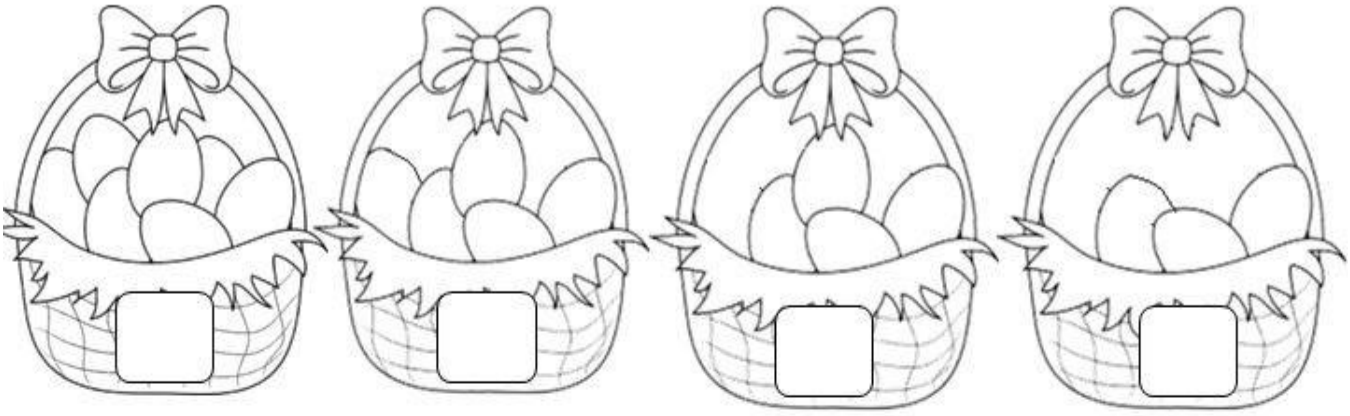

Σε κάθε καλάθι ζωγράφισε όσα αυγά λέει ο αριθμός

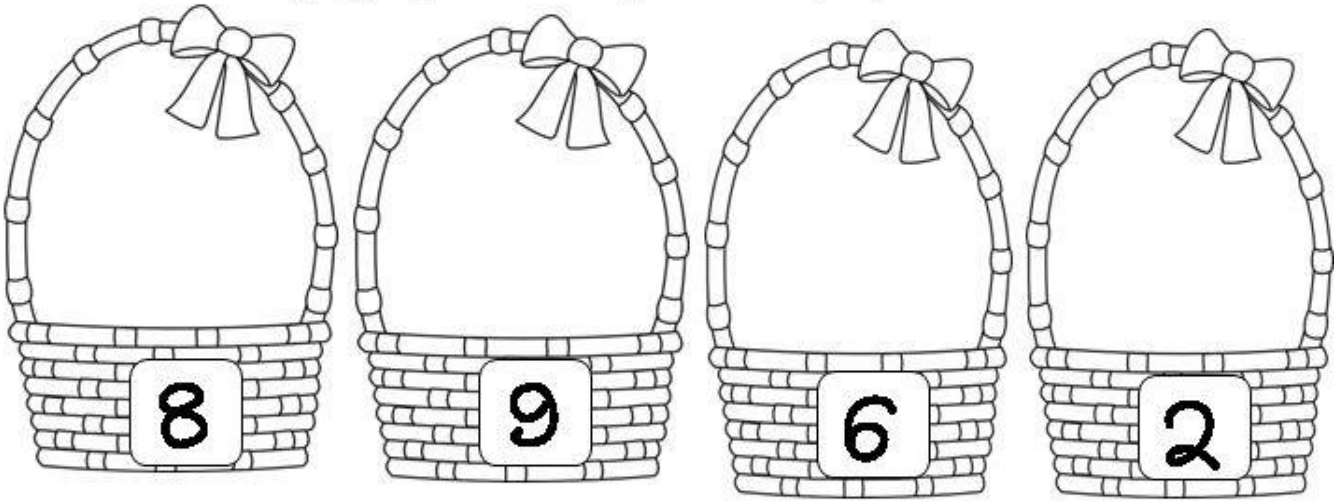

Ποιο καλάθι έχει τα περισσότερα αυγά;

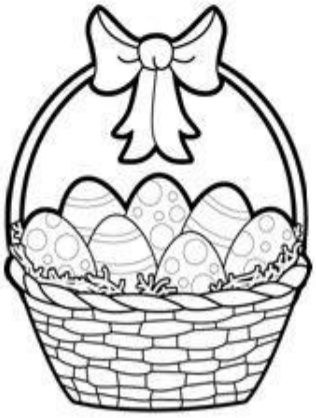

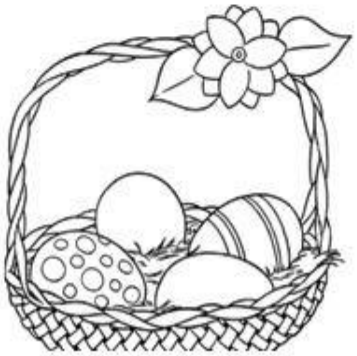

Όνομα:..... Ημερομηνία:.....