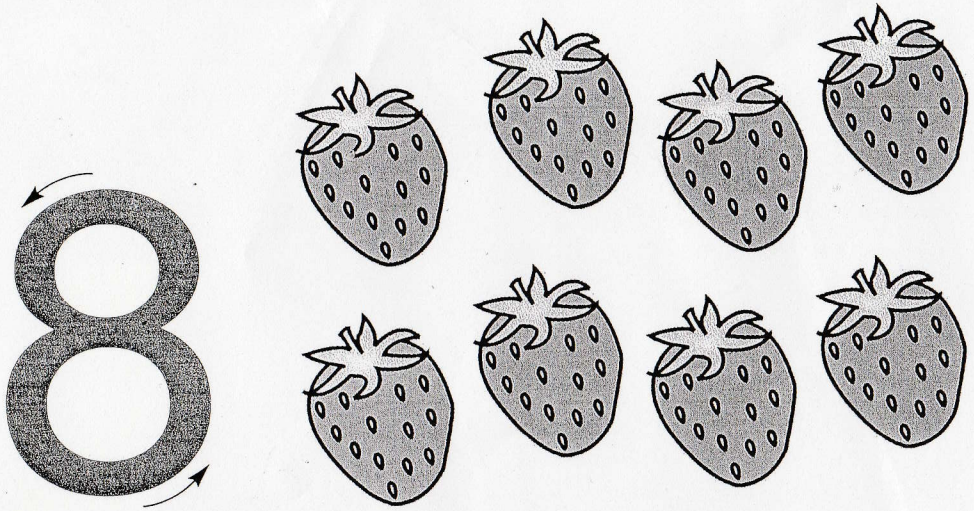

Γράψε τον αριθμό 8.

8	8	8	8	8
8	8	8	8	8
8				
8				

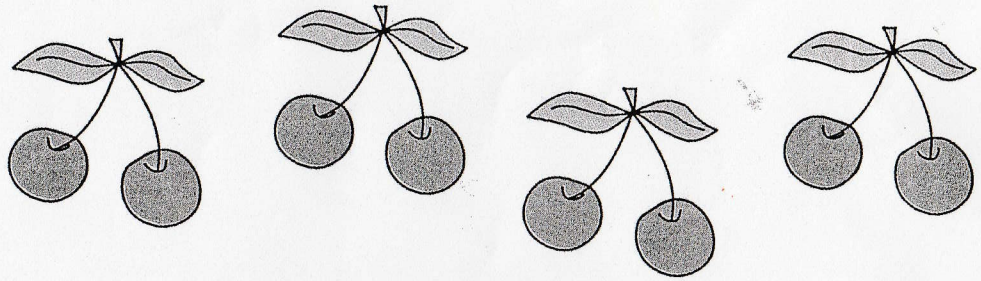

Κύκλωσε τον αριθμό που δείχνει πόσα είναι όλα τα κεράσια.

3 5 8 7 6

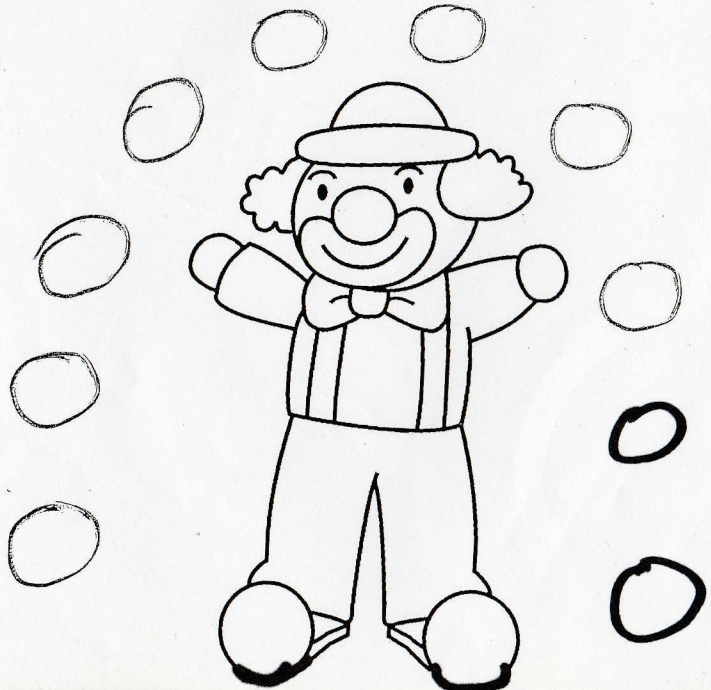

Ζωγράφισε 8 μπάλες γύρω από τον κλόουν.